Taller psicopedagógico

Ejercitemos nuestro cerebro
N°3

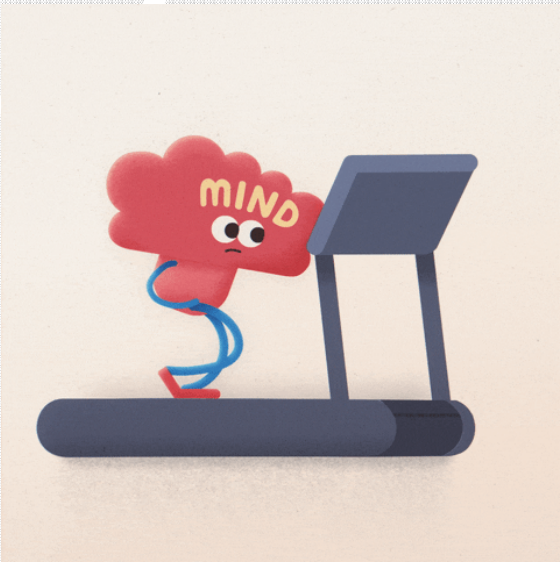

¿Que haremos hoy?

- Trabajar en actividades que fortalecen nuestro cerebro.

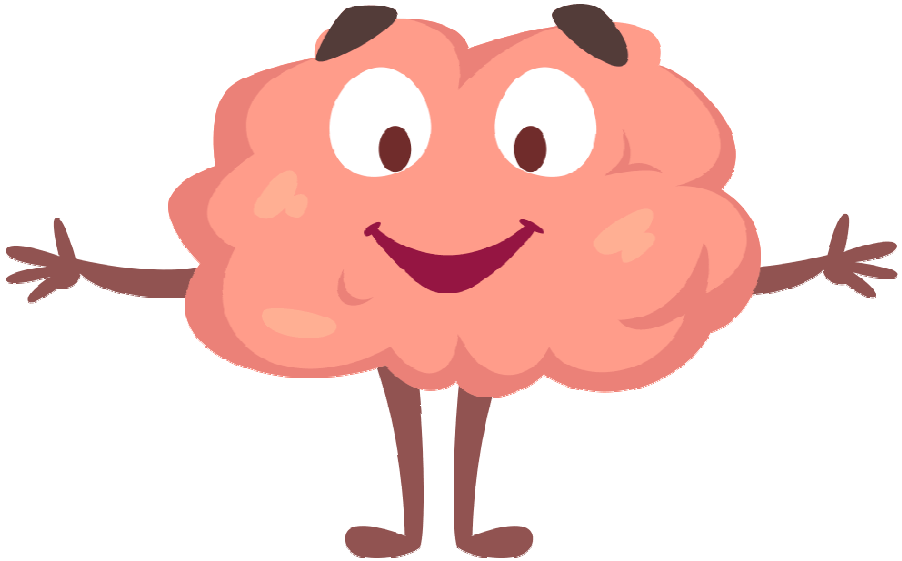

¿En que coordenada de la tabla está el lápiz ?

	1	2	3
A			
B		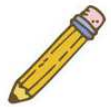	
C			

El lápiz se encuentra en el cuadro B-2

	1	2	3
		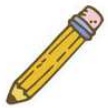	
C			

	1	2	3	4	5
A					
B					
C			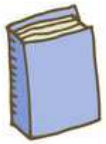		
D				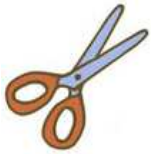	
E	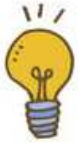				

	1	2	3	4	5
A					
B					
C					
D					
E					

	1	2	3	4	5
A					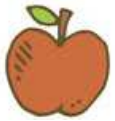
B		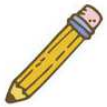			
C					
D			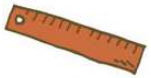		
E					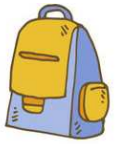

	1	2	3	4	5
A					
B					
C					
D					
E					

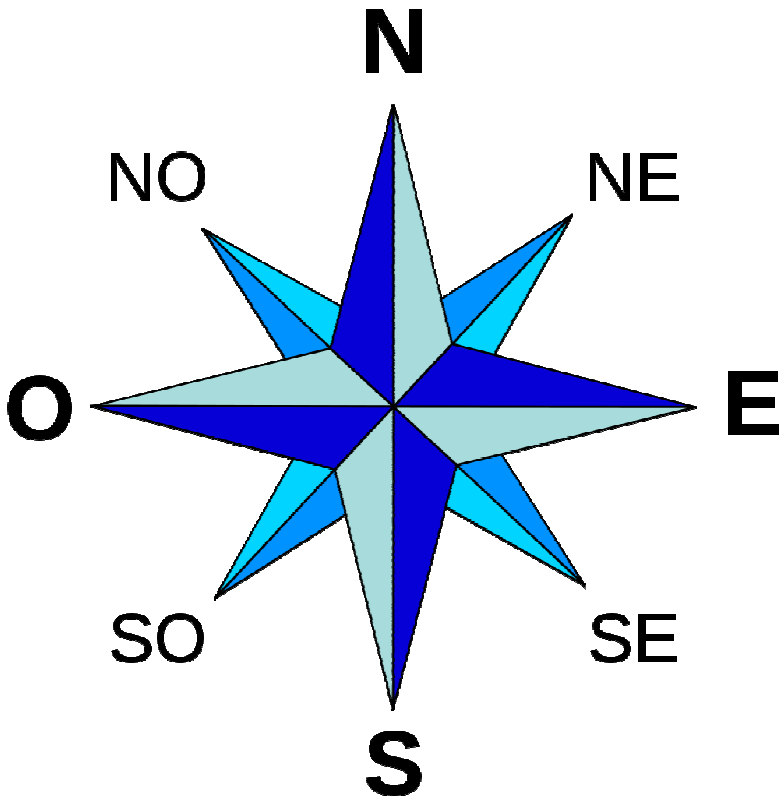

Norte

Noroeste

Noreste

Oeste

Este

Suroeste

Sureste

Sur

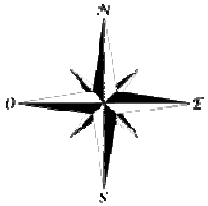

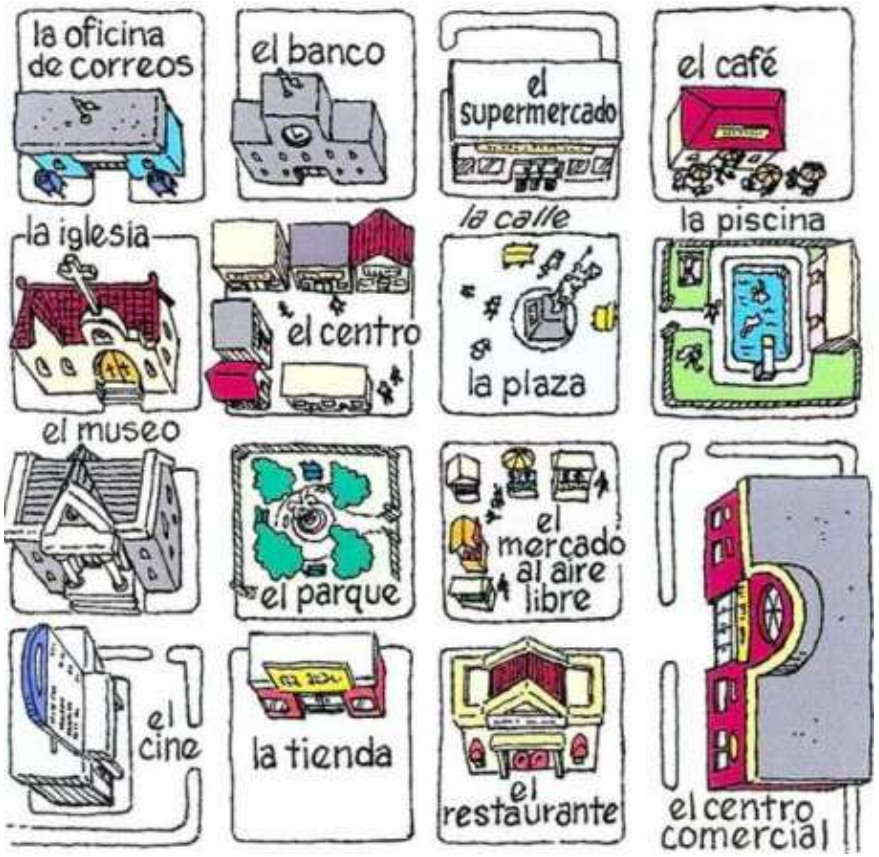

Observa con atención y contesta con los puntos cardinales según corresponda:

1° El restaurante se encuentra al extremo_____de la ciudad.

Norte ✗ Oeste ✗ Sur ★ Este ✗

2° El parque está al _____ de la tienda.

Suroeste ✗ Norte ★ Sureste ✗ Noreste ✗

3° La oficina de correos se encuentra al extremo_____de la cuidad.

Sureste ✗ Noreste ✗ Suroeste ✗ Noroeste ★

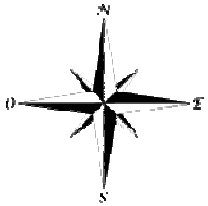

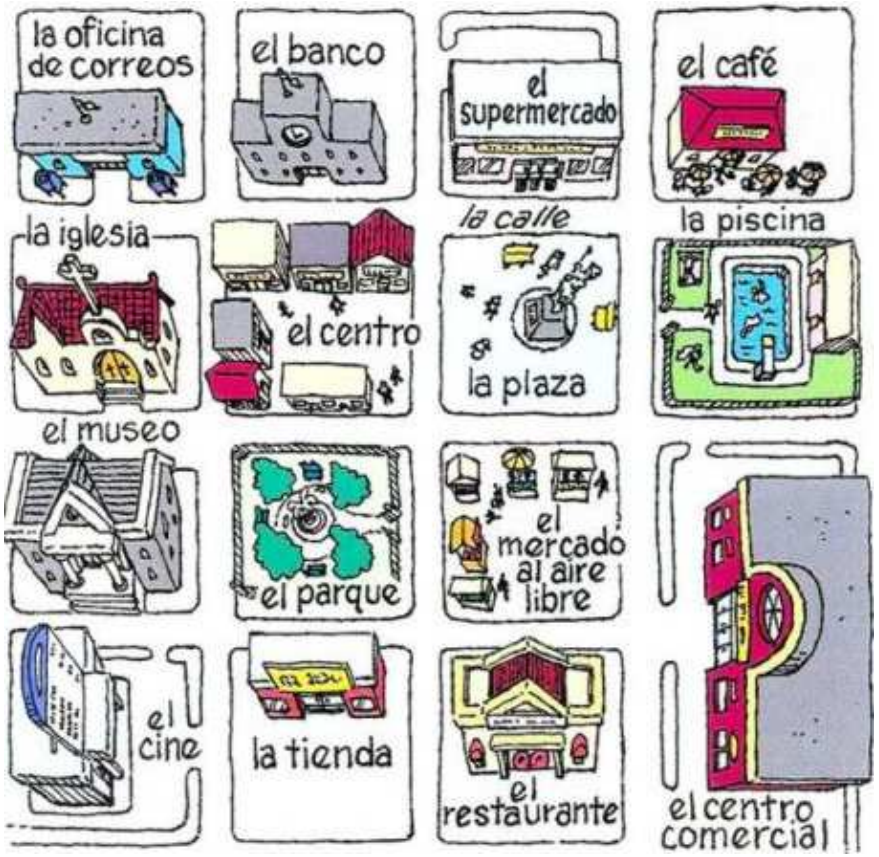

Observa con atención y contesta con los puntos cardinales según corresponda:

4° La piscina se encuentra al _____ de la plaza.

Norte ✗ Este ★ Suroeste ✗ Noroeste ✗

5° El museo se encuentra al _____ del café.

Sur ✗ Este ✗ Suroeste ★ Oeste ✗

6° El cine se encuentra al _____ del centro comercial.

Este ✗ Oeste ★ Noreste ✗ Suroeste ✗

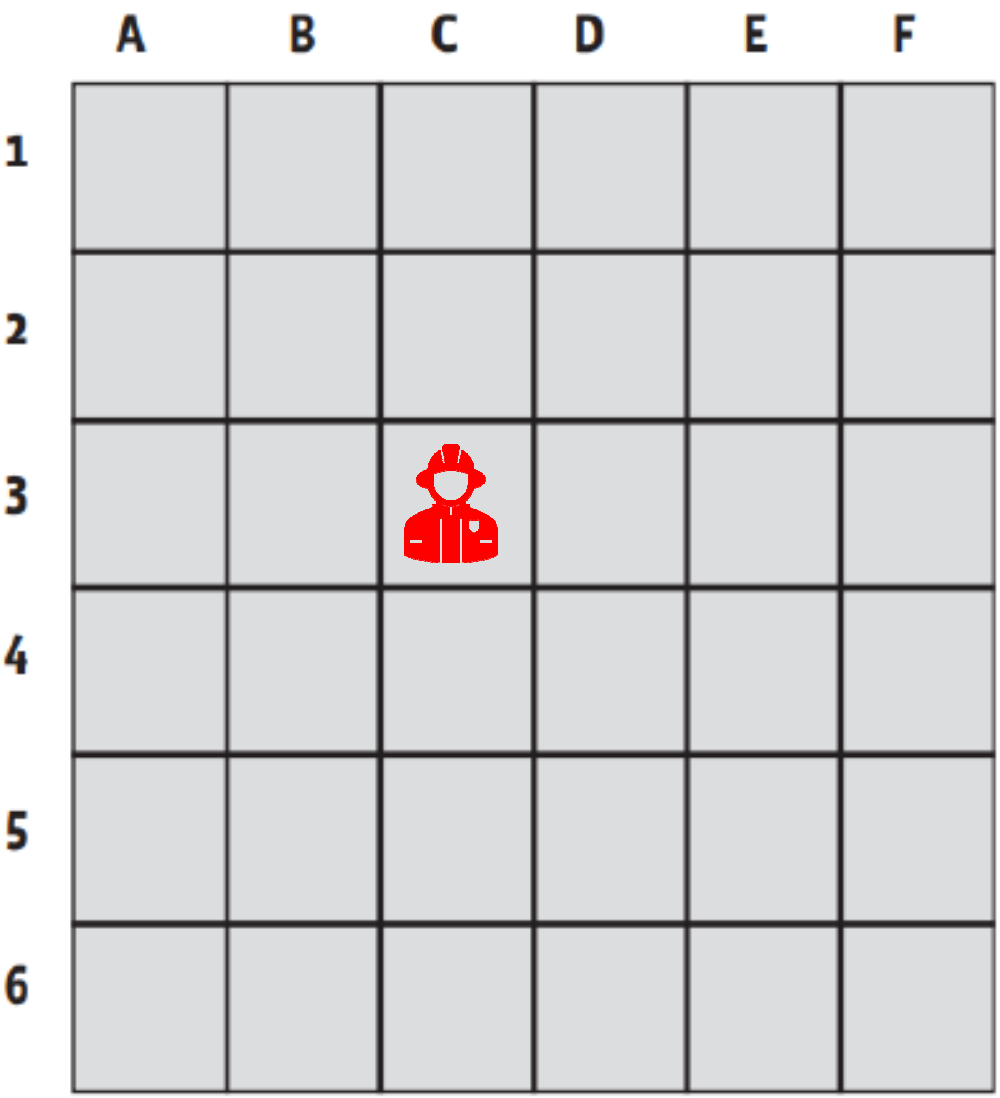

7° El mercado al aire libre esta al _____ del supermercado.

Noroeste ✗ Sur ★ Norte ✗ Oeste ✗

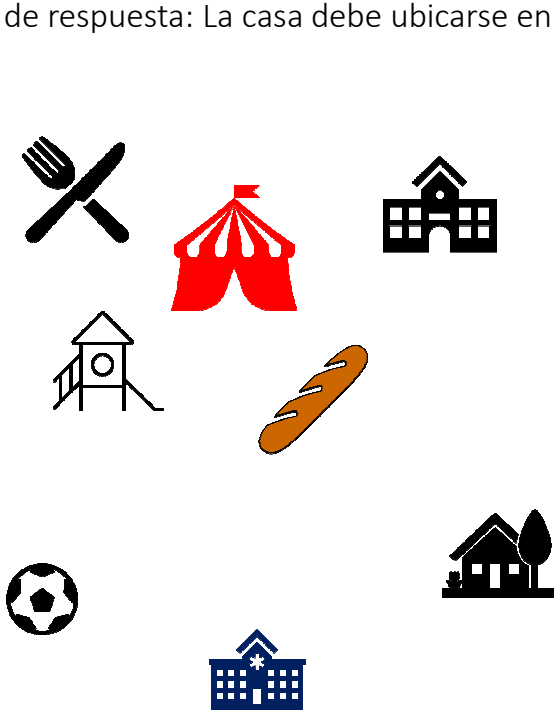

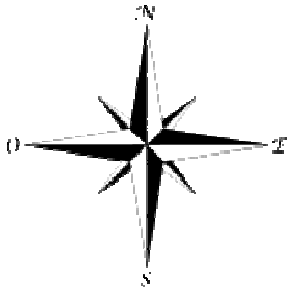

Escucha las indicaciones y luego responde:

(*Ej de respuesta: La casa debe ubicarse en 1C)

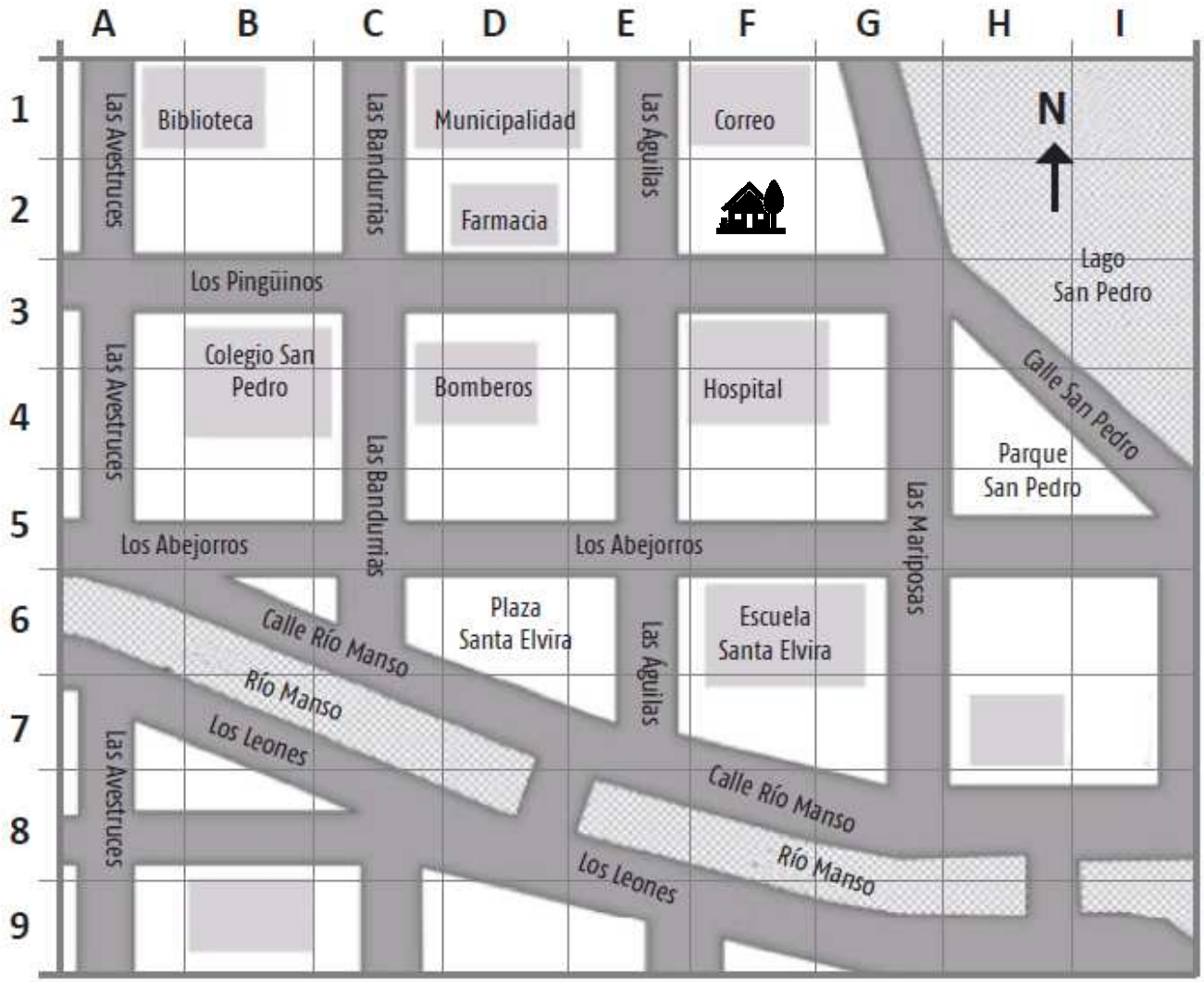

Parque		Colegio	
Mi Casa		Hospital	
Restaurante		Circo	
Cancha de futbol		Bomberos	
Panadería			

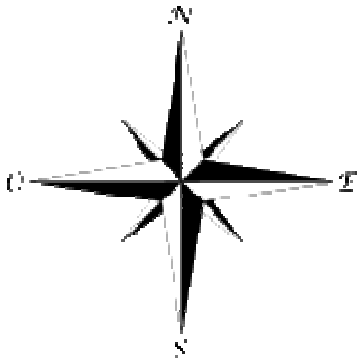

Escucha las indicaciones y luego responde:

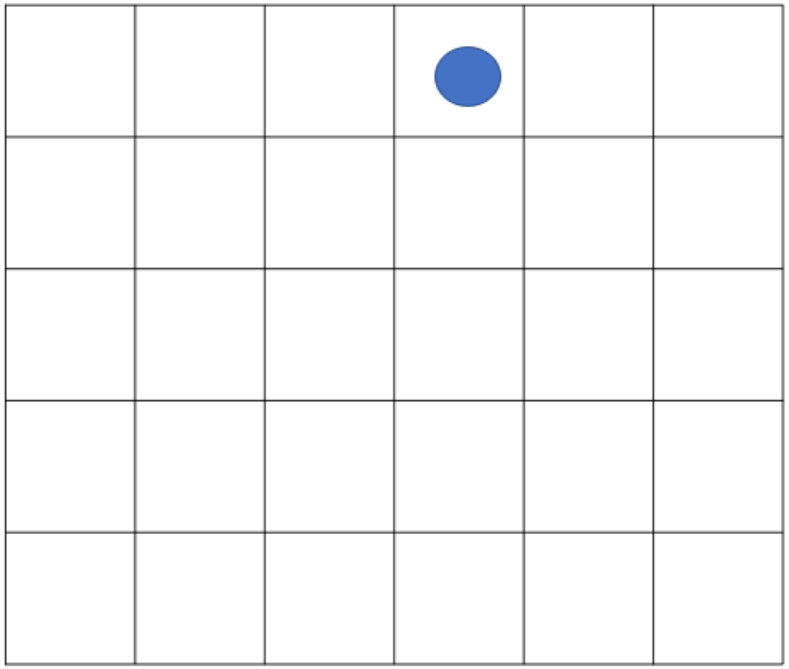

Para esta actividad debes observar con mucha atención ambas cuadriculas:

En la primera cuadricula debes fijarte bien en sus detalles y el lugar donde se encuentra el circulo, luego debes relacionar esta cuadricula con la cuadricula con números. Ej : ¿En que número esta circulo?

1	2	3	4	5	6
7	8	9	10	11	12
13	14	15	16	17	18
19	20	21	22	23	24
25	26	27	28	29	30

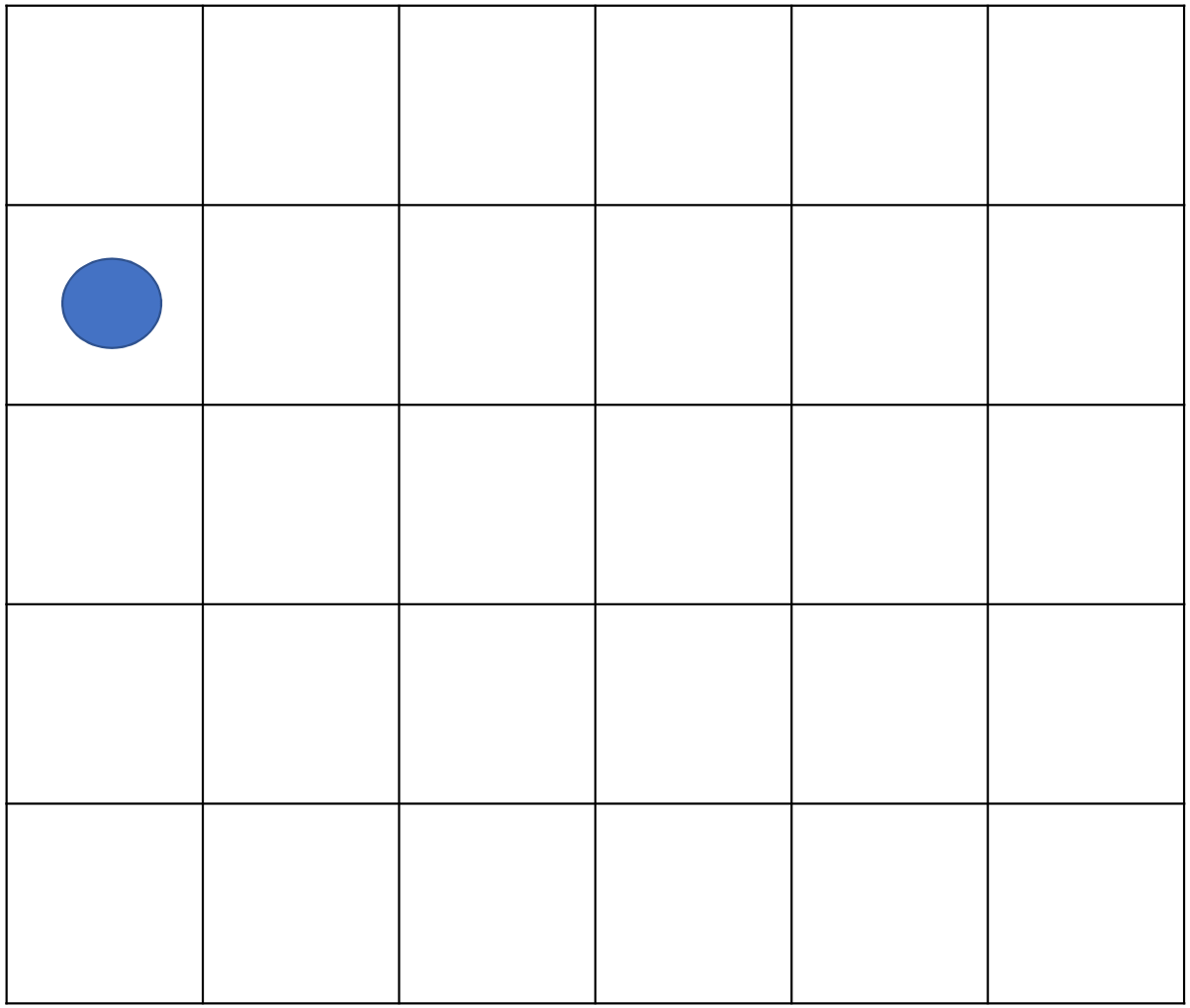

Observa con atención.

¿Dónde están lo círculos?

1	2	3	4	5	6
7	8	9	10	11	12
13	14	15	16	17	18
19	20	21	22	23	24
25	26	27	28	29	30

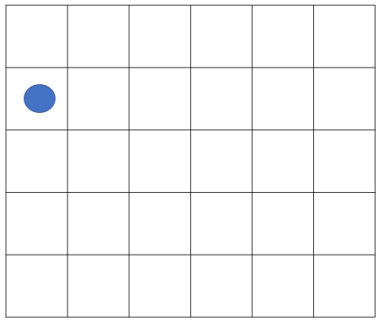

Observa con atención.

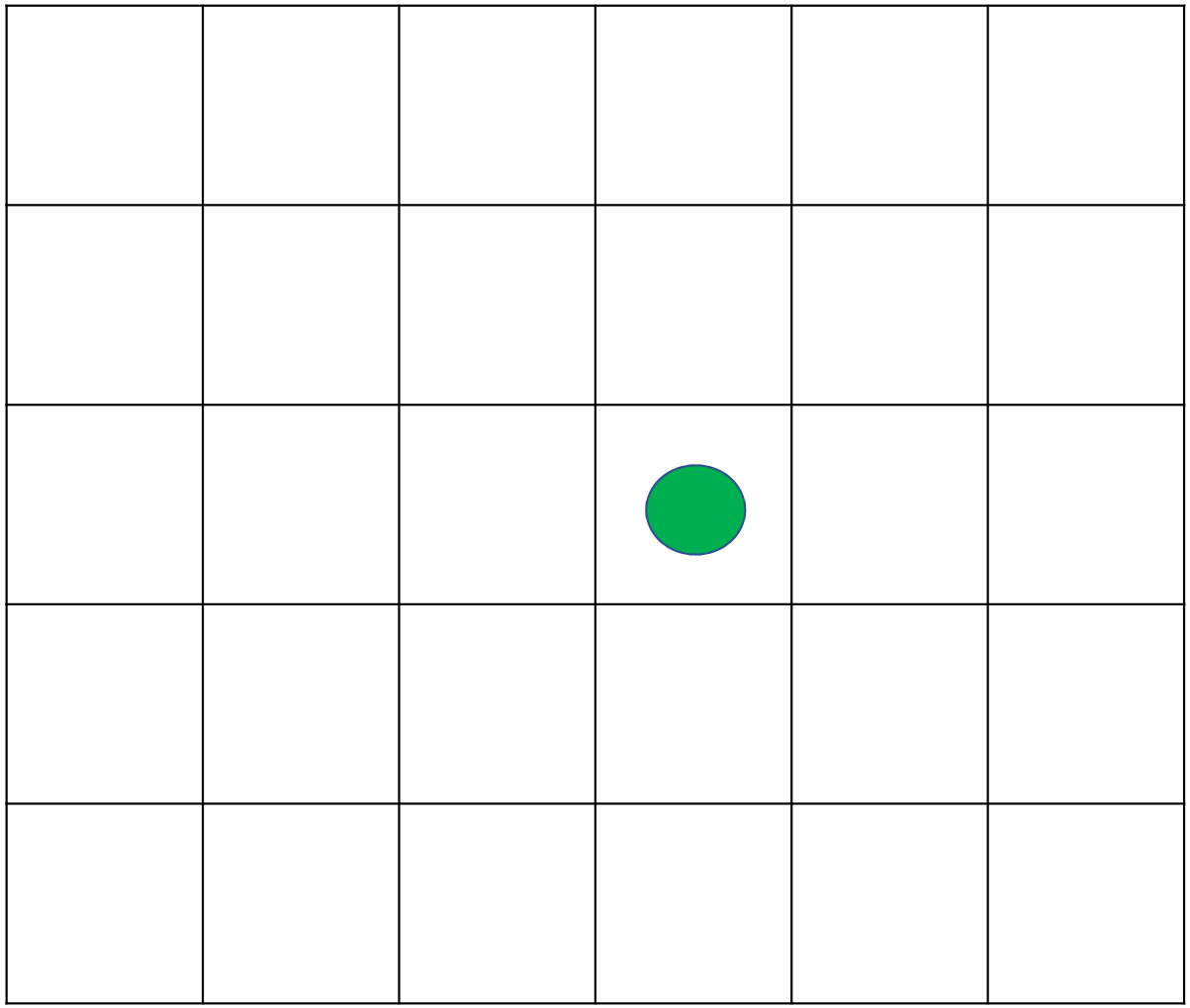

¿Dónde están lo círculos?

1	2	3	4	5	6
7	8	9	10	11	12
13	14	15	16	17	18
19	20	21	22	23	24
25	26	27	28	29	30

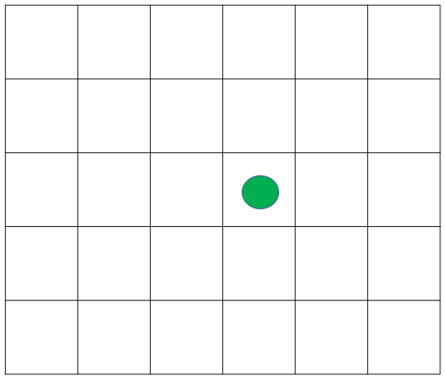

Observa con atención.

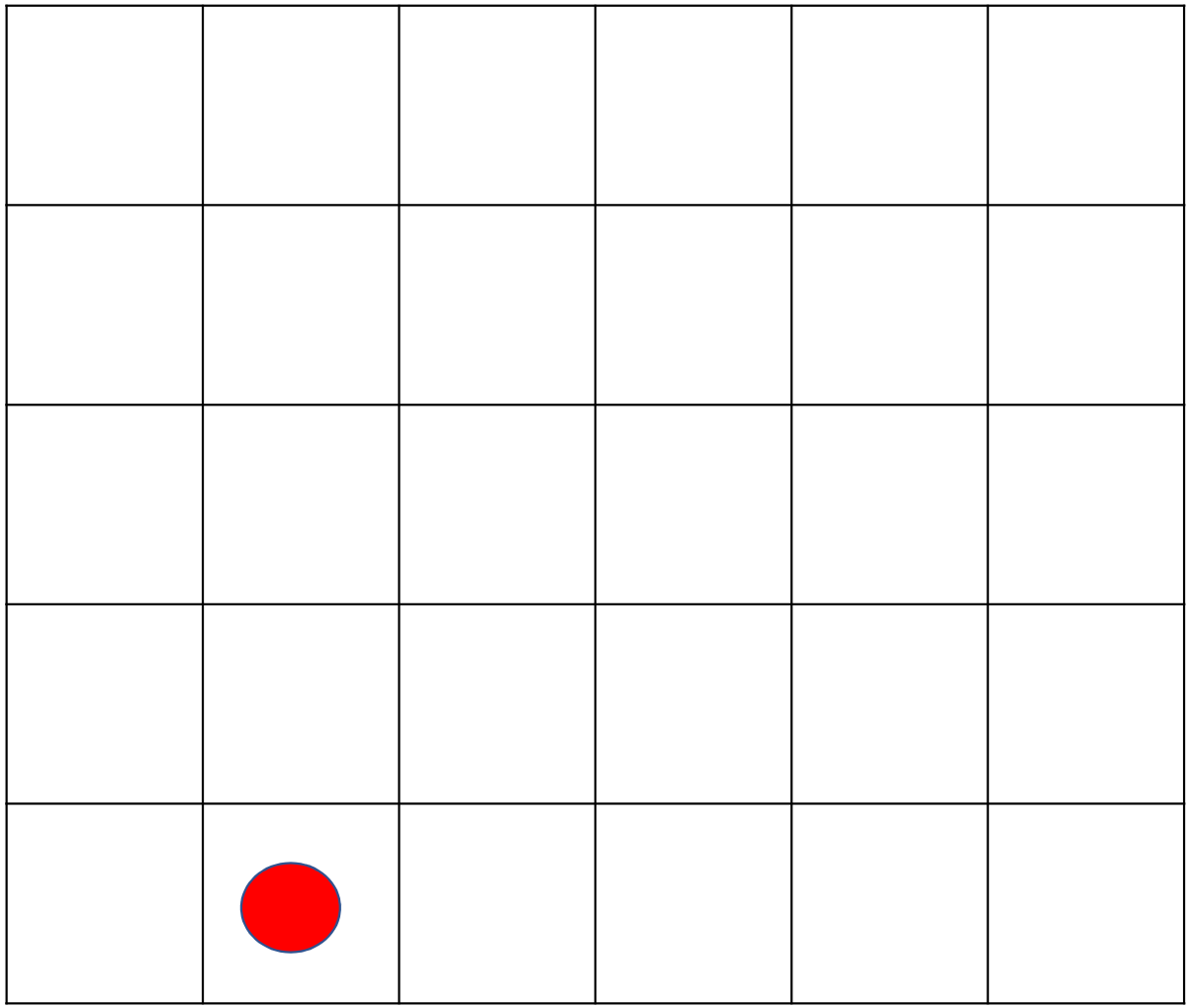

¿Dónde están lo círculos?

1	2	3	4	5	6
7	8	9	10	11	12
13	14	15	16	17	18
19	20	21	22	23	24
25	26	27	28	29	30

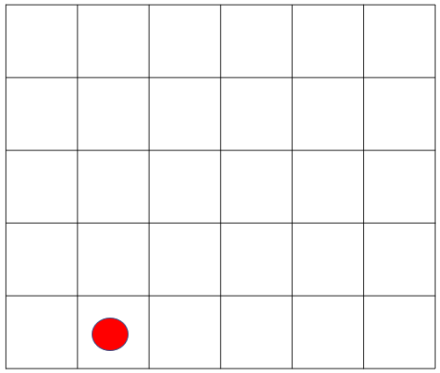

Observa con atención.

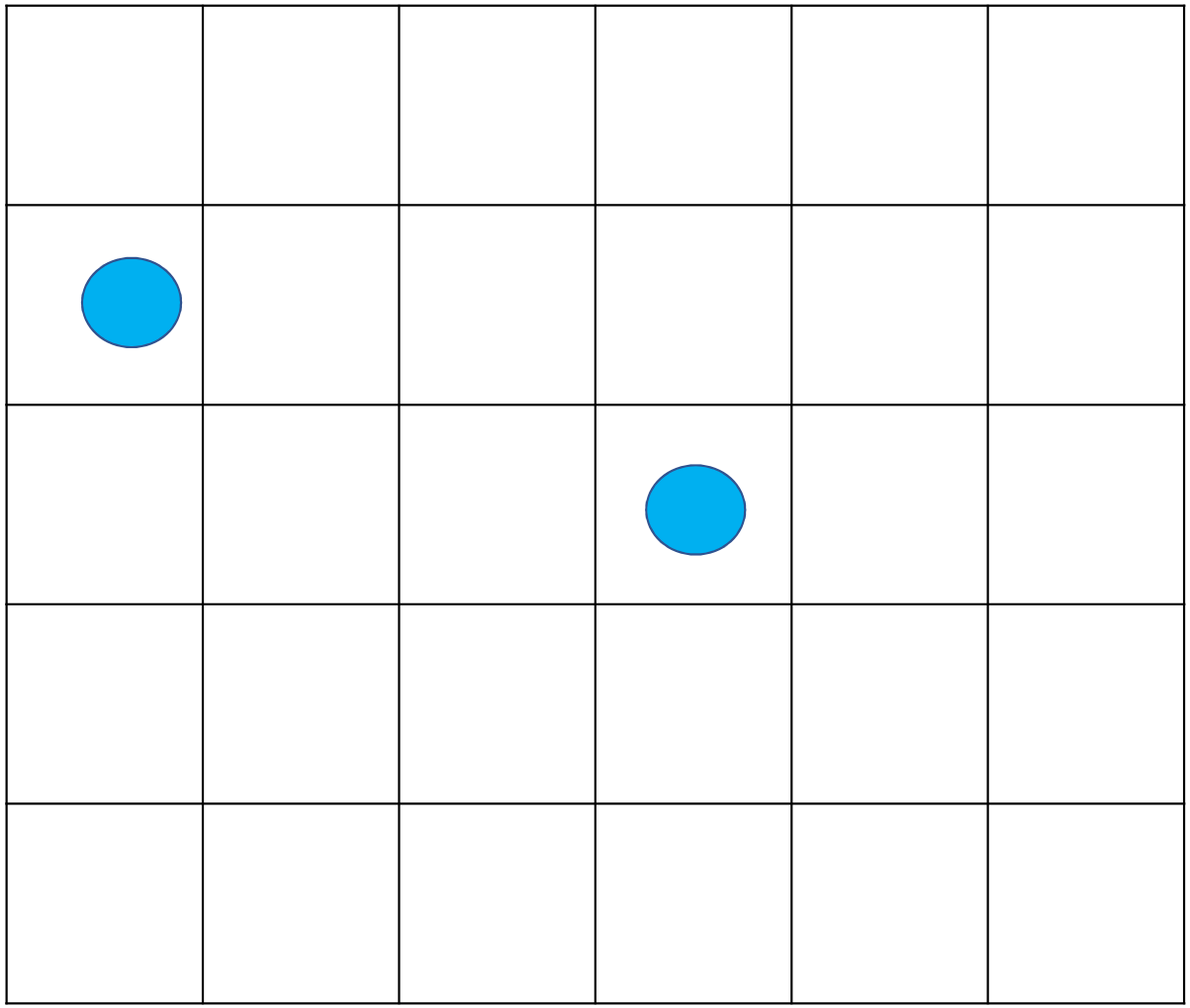

¿Dónde están lo círculos?

1	2	3	4	5	6
7	8	9	10	11	12
13	14	15	16	17	18
19	20	21	22	23	24
25	26	27	28	29	30

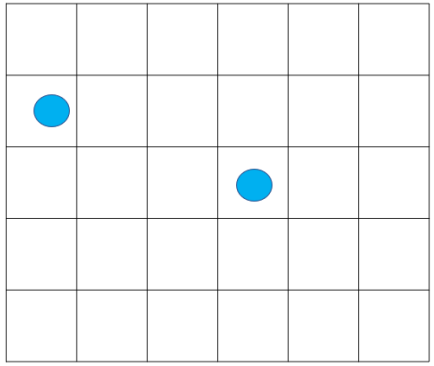

Observa con atención.

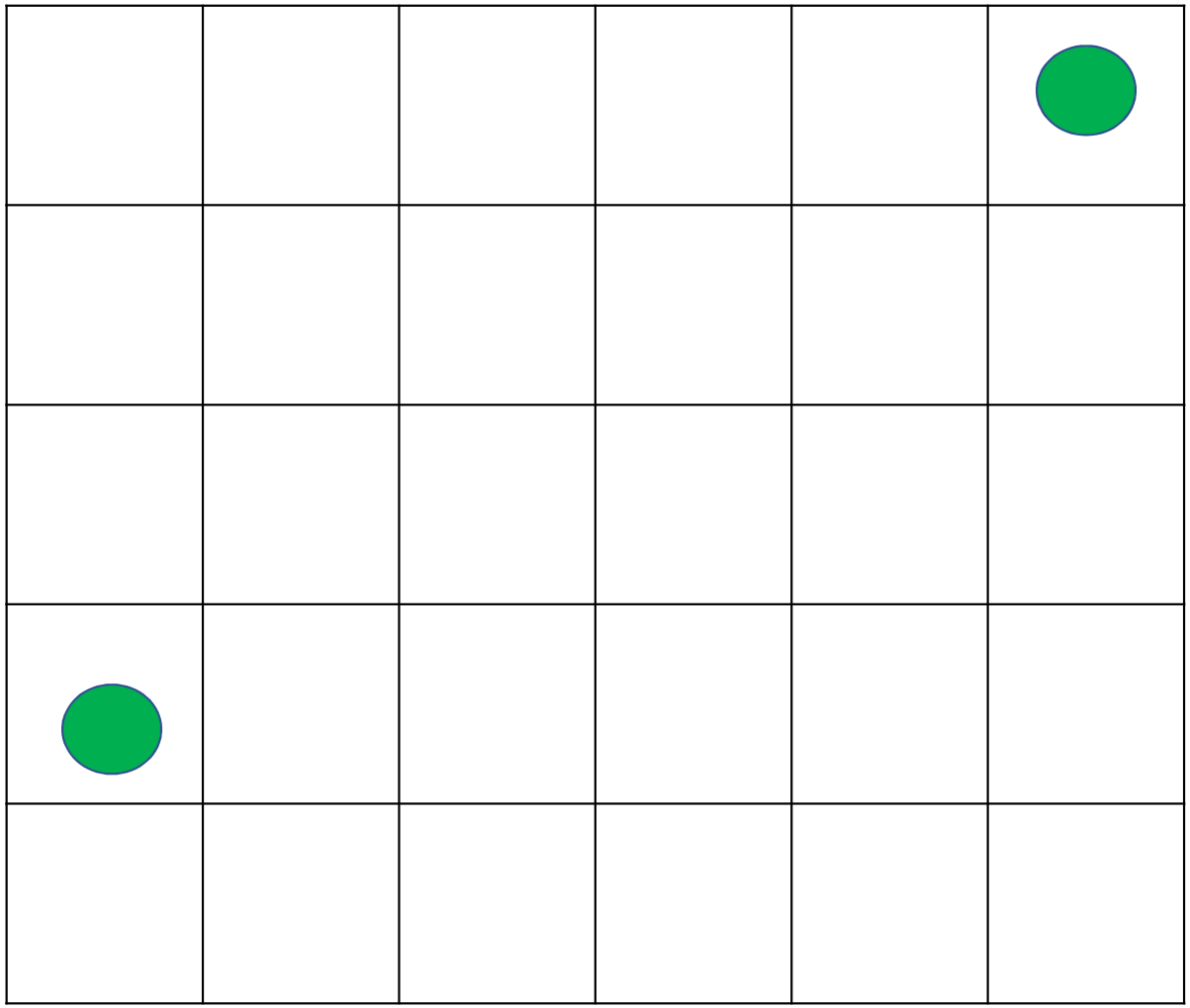

¿Dónde están lo círculos?

1	2	3	4	5	6
7	8	9	10	11	12
13	14	15	16	17	18
19	20	21	22	23	24
25	26	27	28	29	30

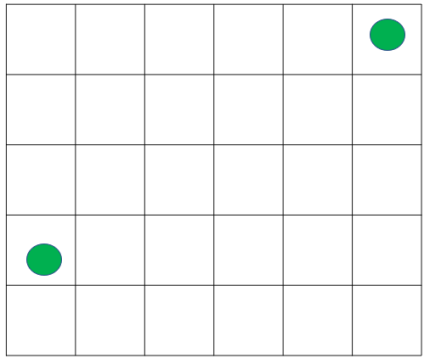

Observa con atención.

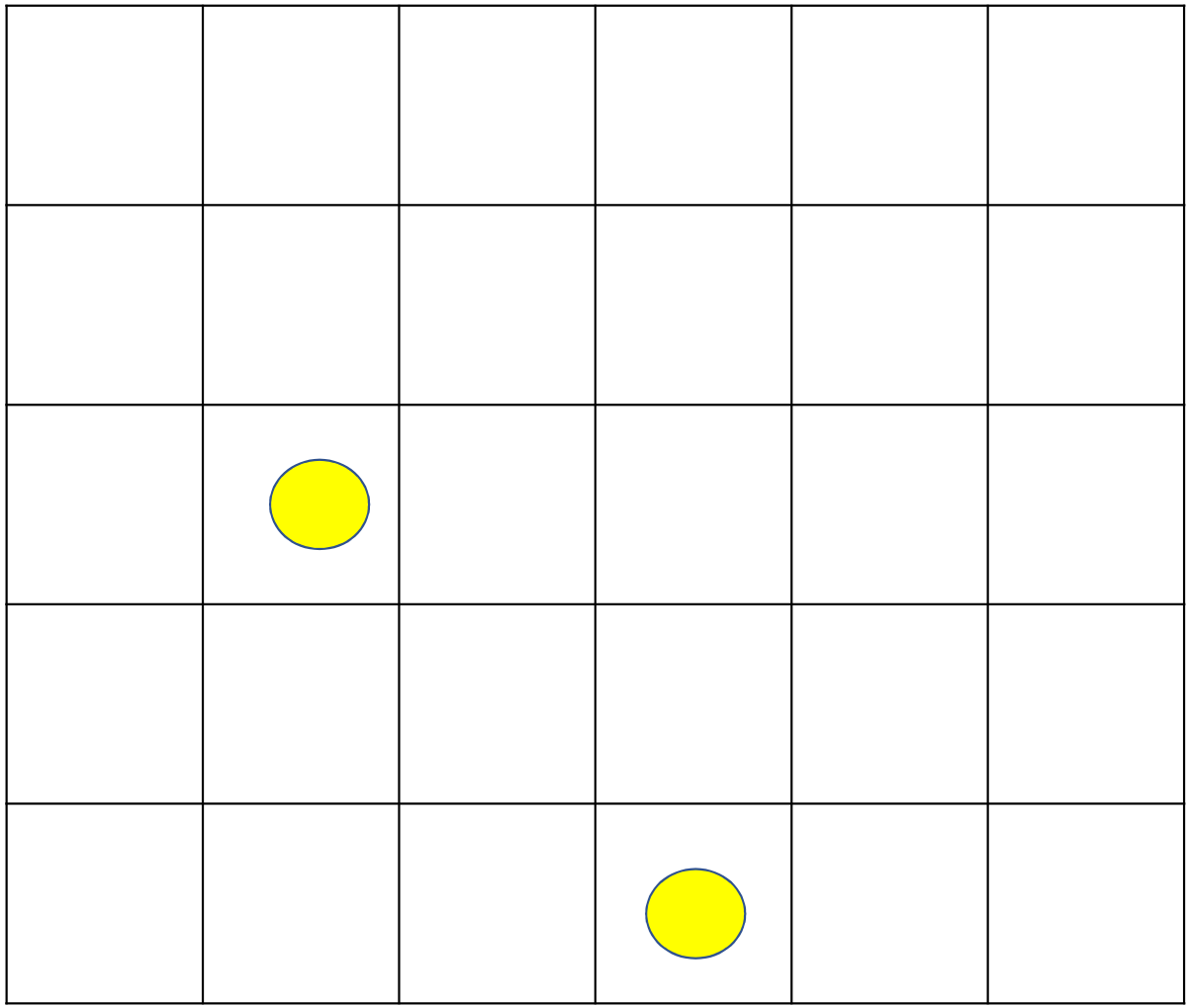

¿Dónde están lo círculos?

1	2	3	4	5	6
7	8	9	10	11	12
13	14	15	16	17	18
19	20	21	22	23	24
25	26	27	28	29	30

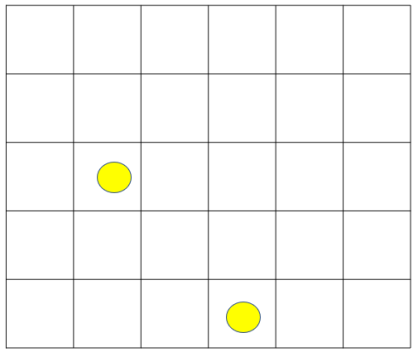

Observa con atención.

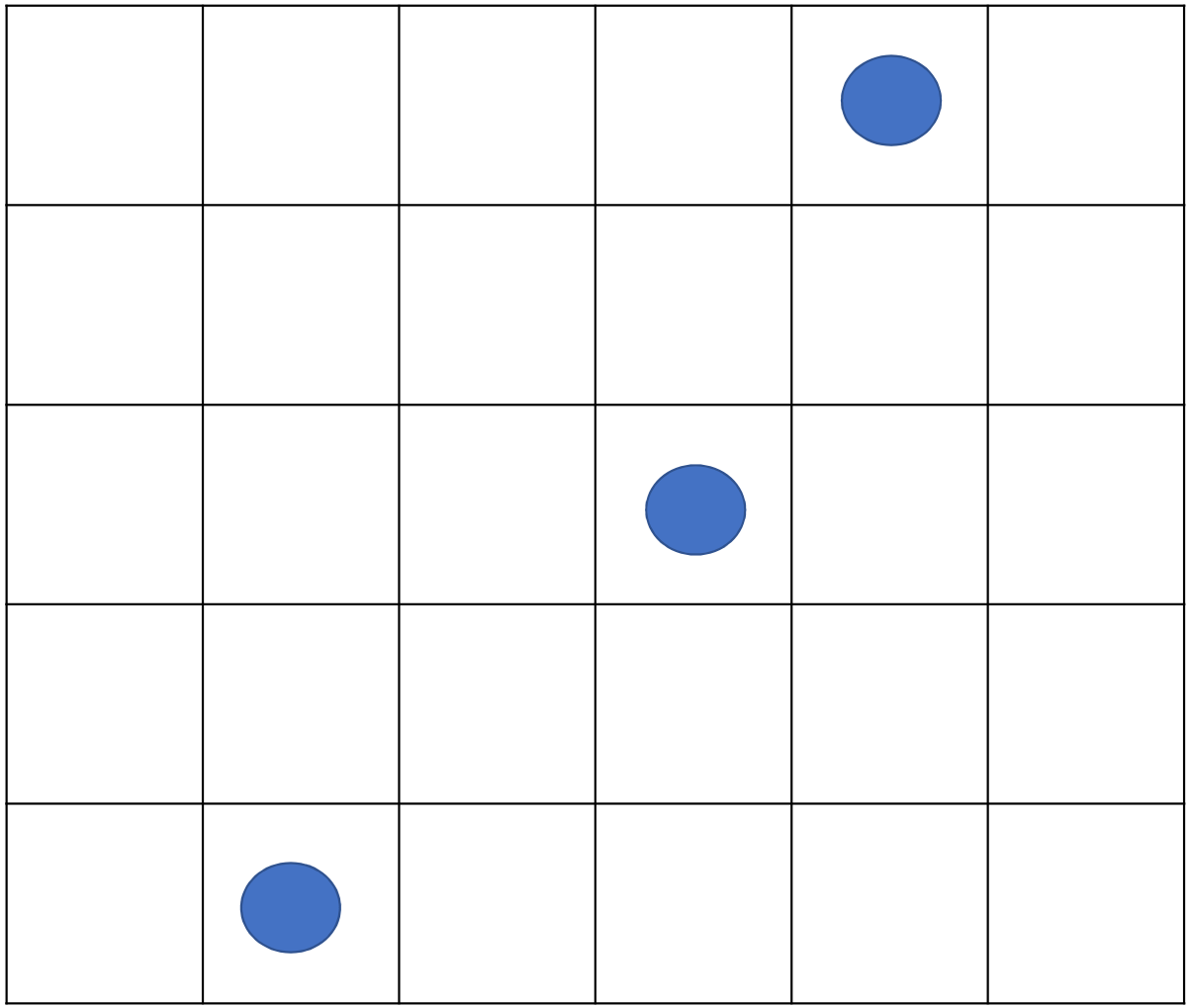

¿Dónde están lo círculos?

1	2	3	4	5	6
7	8	9	10	11	12
13	14	15	16	17	18
19	20	21	22	23	24
25	26	27	28	29	30

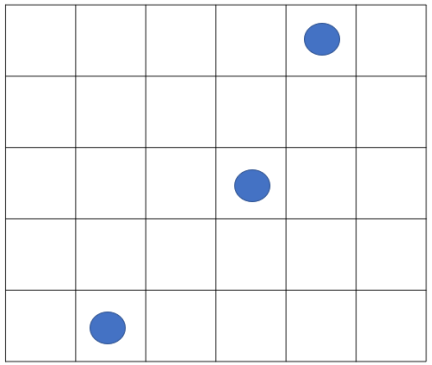

Observa con atención.

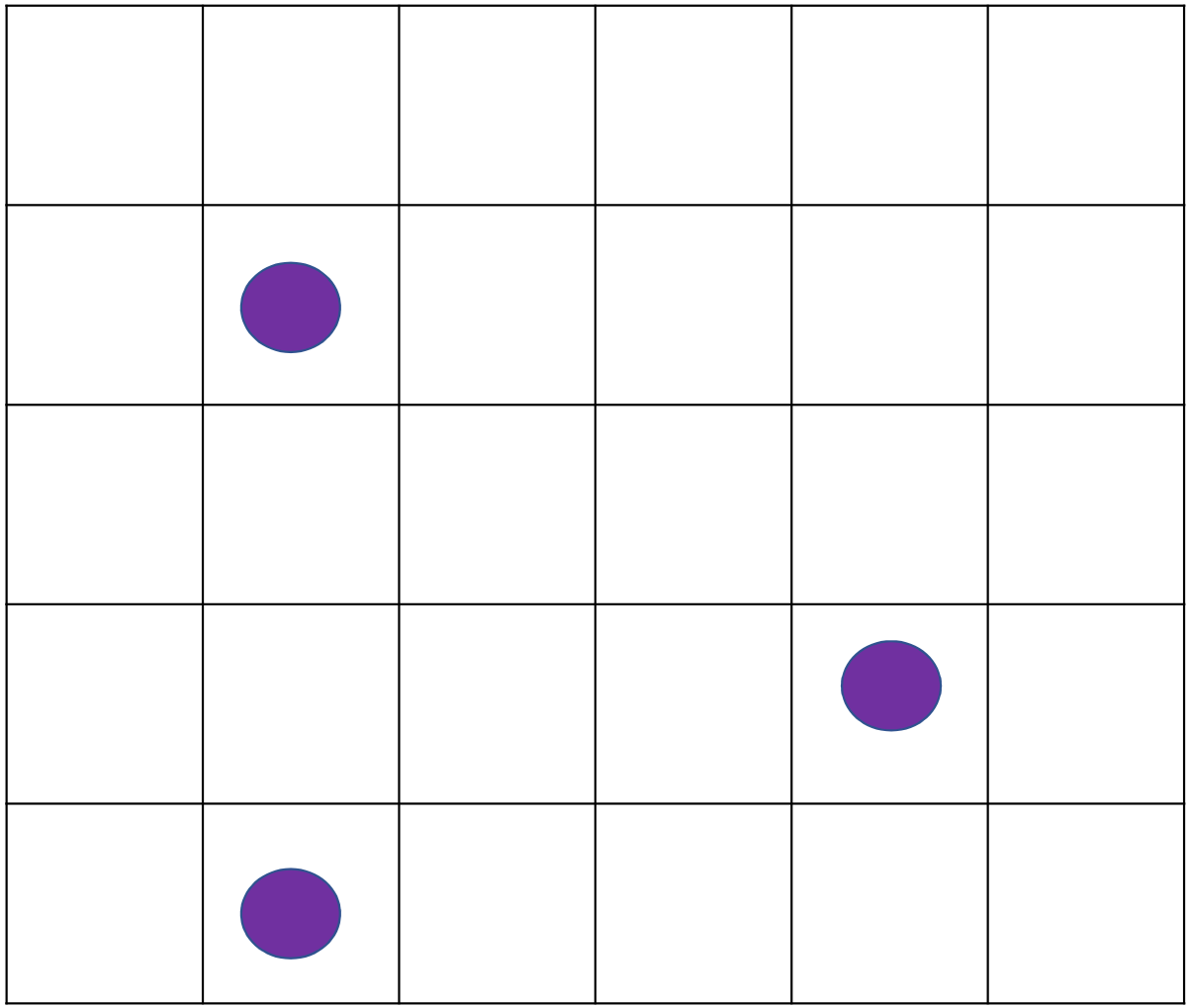

¿Dónde están lo círculos?

1	2	3	4	5	6
7	8	9	10	11	12
13	14	15	16	17	18
19	20	21	22	23	24
25	26	27	28	29	30

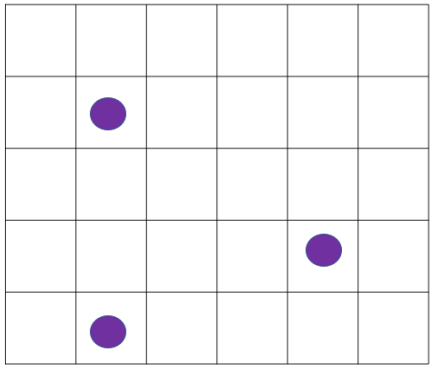

Observa con atención.

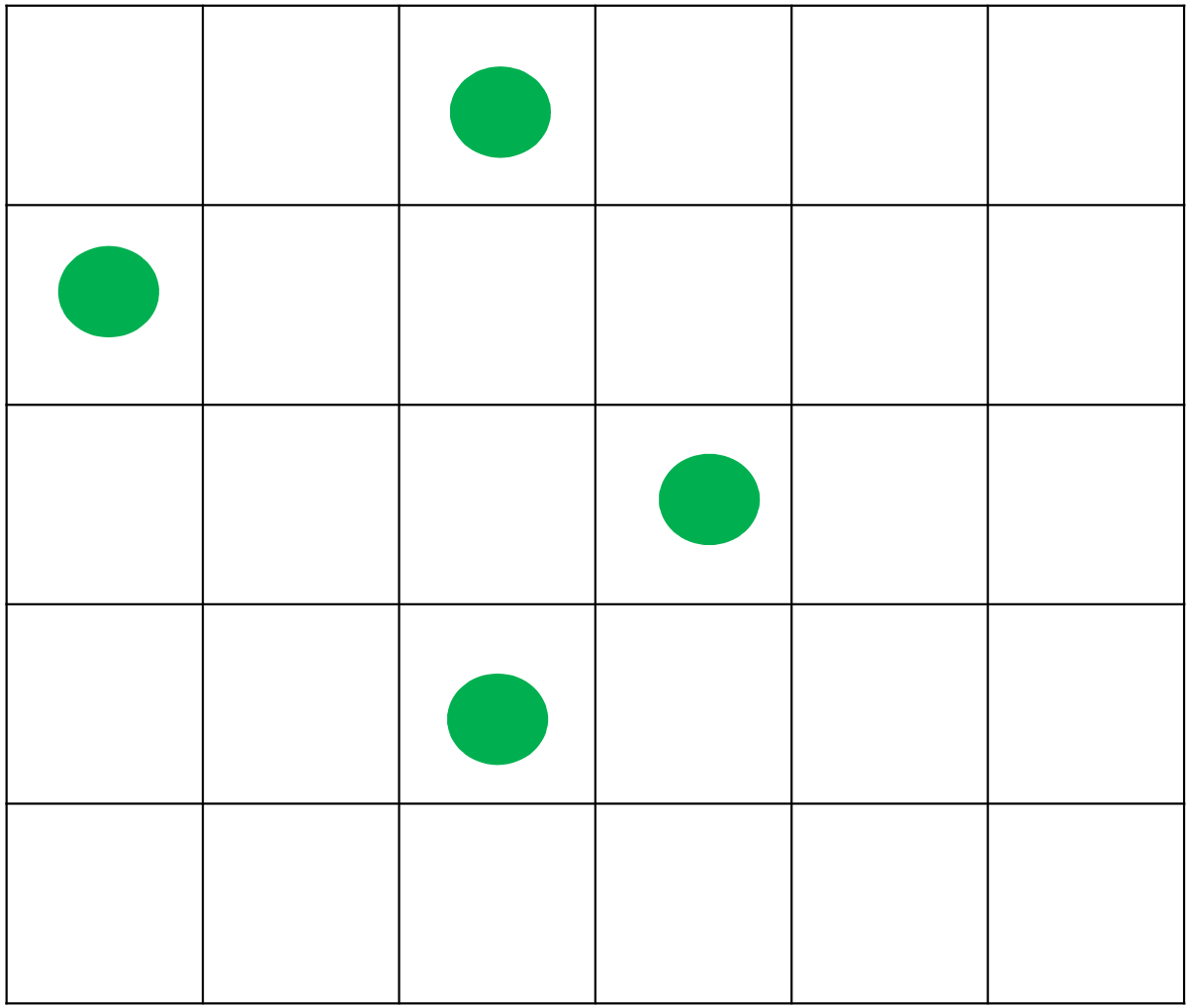

¿Dónde están lo círculos?

1	2	3	4	5	6
7	8	9	10	11	12
13	14	15	16	17	18
19	20	21	22	23	24
25	26	27	28	29	30

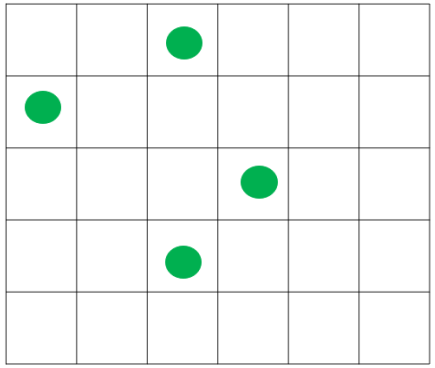

Observa con atención.

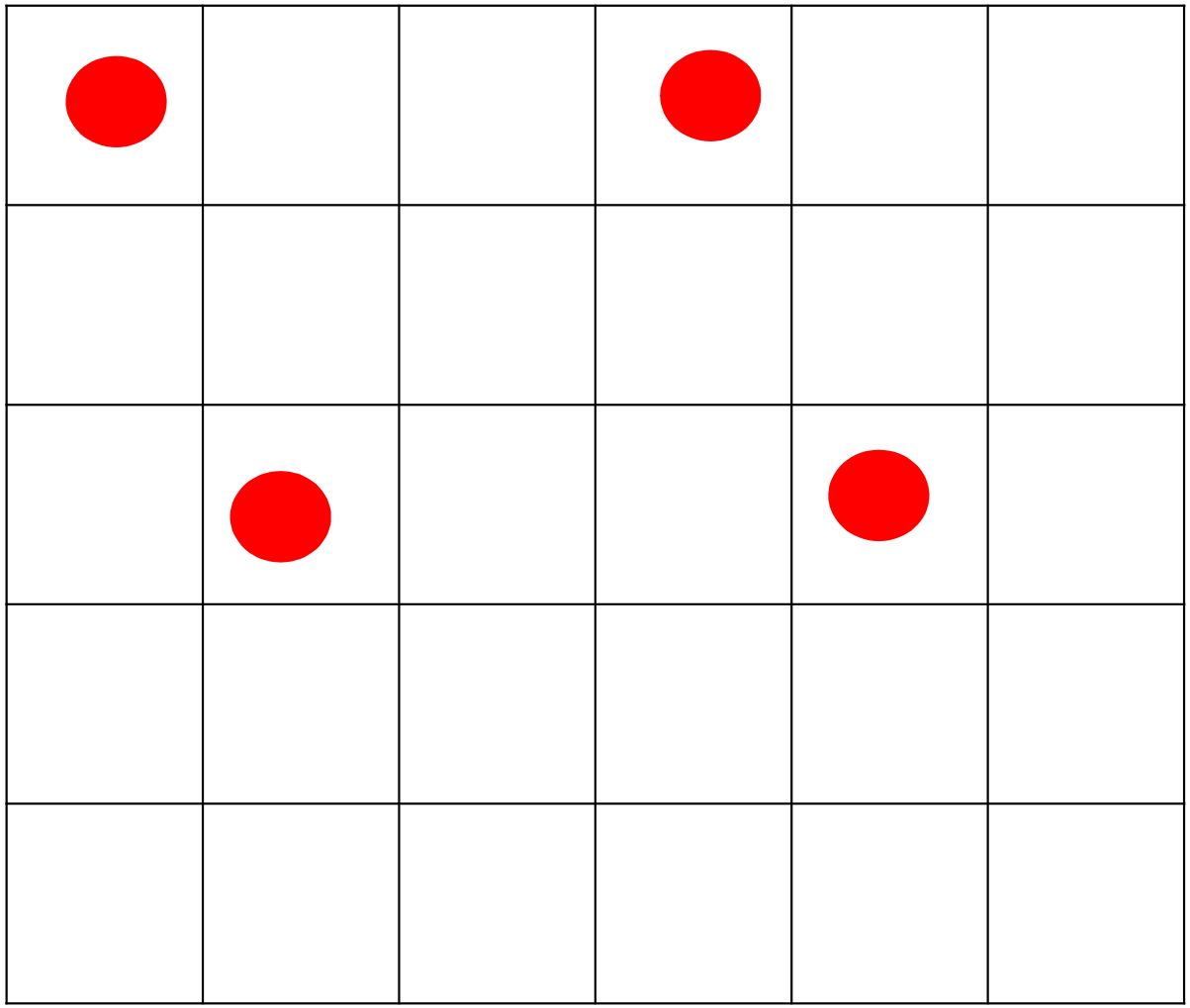

¿Dónde están lo círculos?

1	2	3	4	5	6
7	8	9	10	11	12
13	14	15	16	17	18
19	20	21	22	23	24
25	26	27	28	29	30

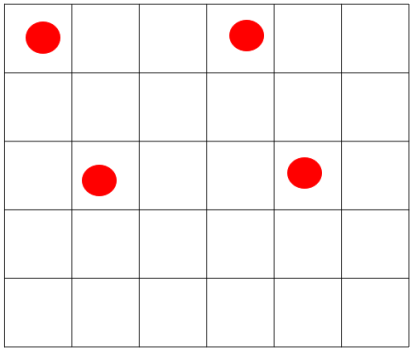

Observa con atención.

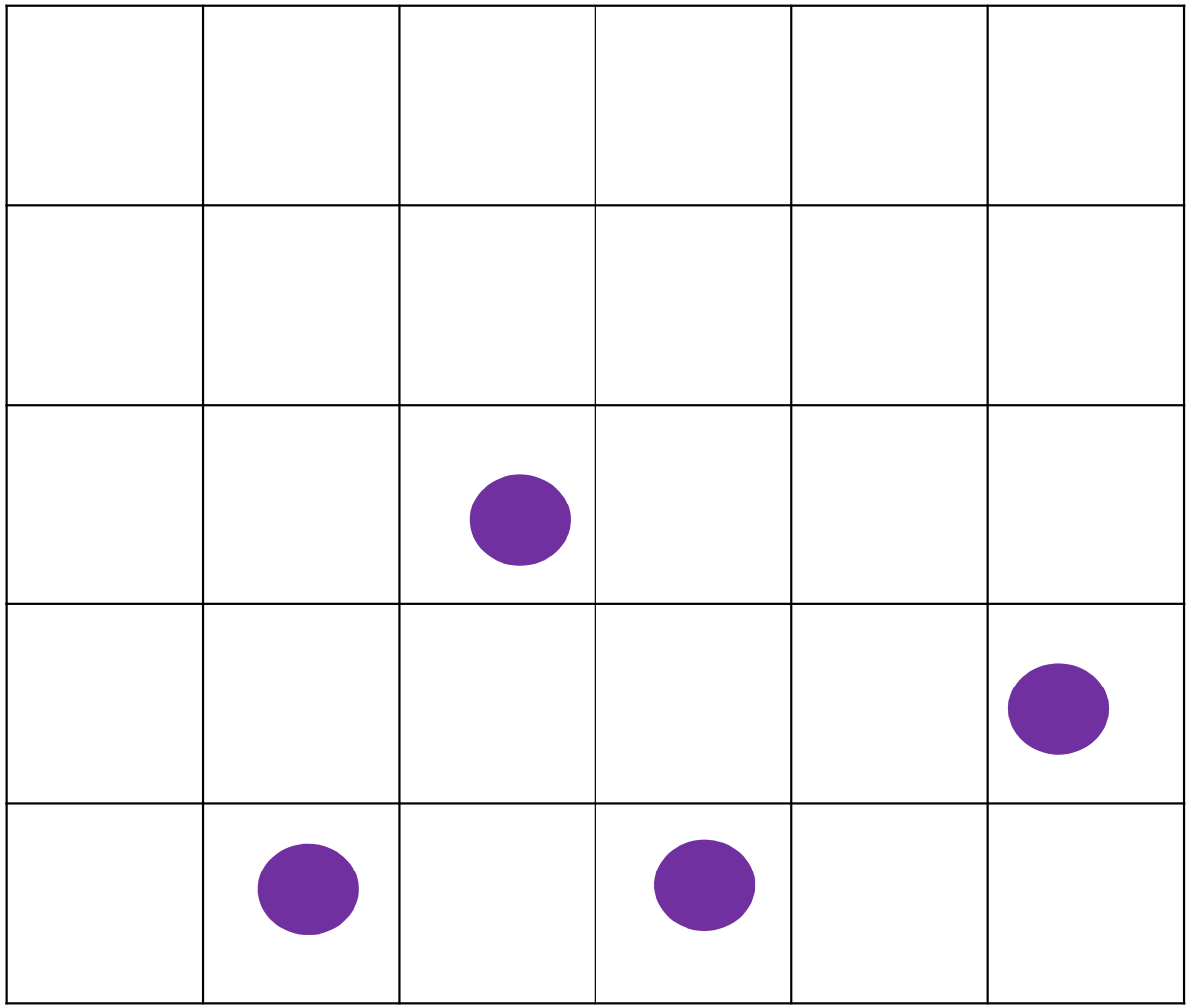

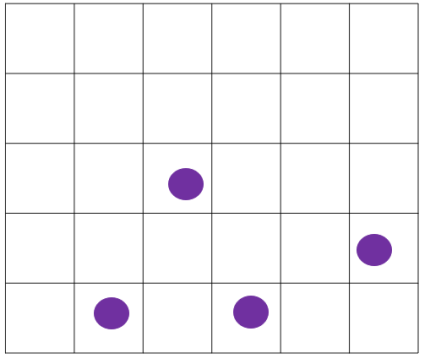

¿Dónde están lo círculos?

1	2	3	4	5	6
7	8	9	10	11	12
13	14	15	16	17	18
19	20	21	22	23	24
25	26	27	28	29	30

Observa con atención las relaciona las casillas.

1	2	3	4	5
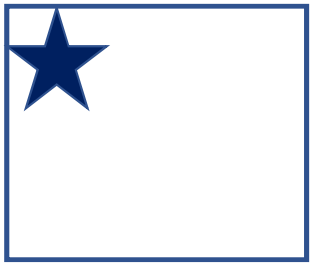	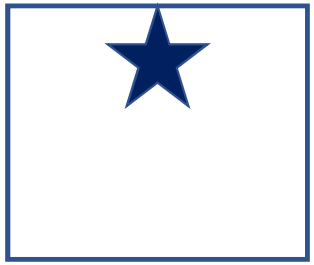	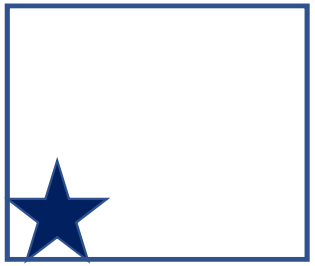	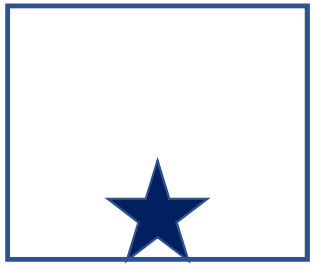	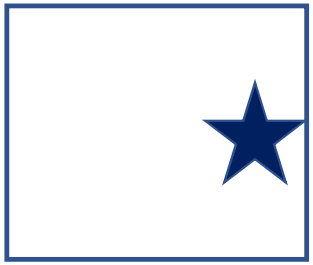

A	B	C	D	E
Arriba	Abajo	Izquierda-abajo	Derecha	Izquierda-arriba

Observa con atención las relaciona las casillas.

1	2	3	4	5

A	B	C	D	E
Centro	Encima	A la izquierda	Debajo	A la derecha

Observa con atención las relaciona las casillas.

1	2	3	4	5
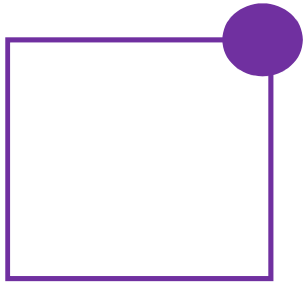	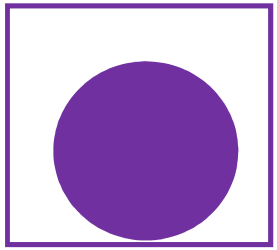	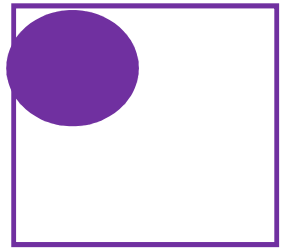	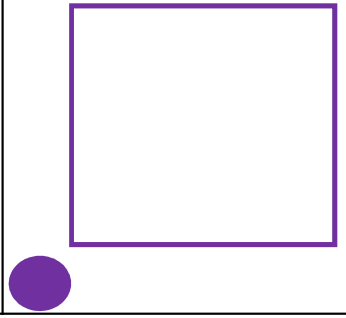	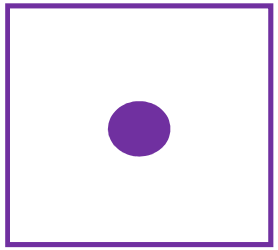

A	B	C	D	E
El círculo grande está dentro del cuadro	El círculo pequeño está fuera del cuadro	El círculo pequeño está dentro del cuadro	El círculo se encuentra en la esquina superior derecha del cuadro	El círculo mediano se encuentra dentro y a la izquierda del cuadro

Observa con atención las relaciona las casillas.

1	2	3	4	5
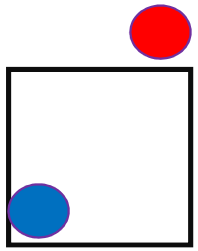	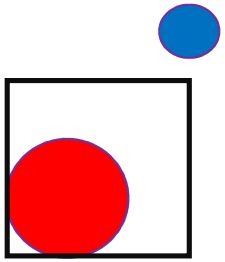	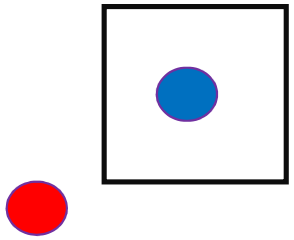	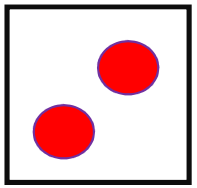	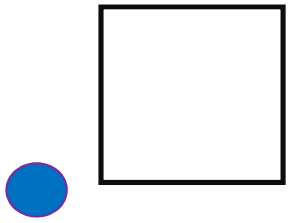

A	B	C	D	E
Dos círculos rojos están dentro del cuadro.	Un círculo pequeño azul está dentro y otro pequeño rojo esta fuera a la izquierda.	Un círculo azul está dentro del cuadro y uno rojo está encima.	Un círculo pequeño azul está fuera y al lado del cuadro.	El círculo rojo grande está dentro del cuadro.

Observa con atención las relaciona las casillas.

1	2	3	4	5
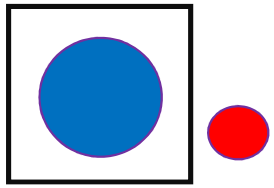	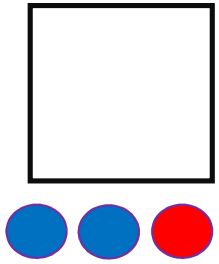	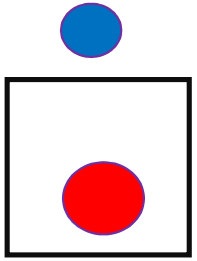	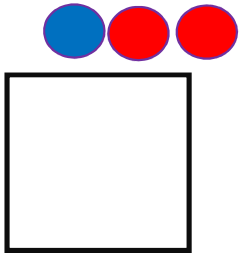	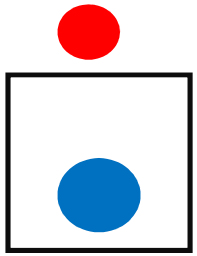

A	B	C	D	E
Hay un círculo azul dentro del cuadro y uno rojo encima	Hay dos círculos rojos y uno azul encima del cuadro.	Hay dos círculos azules y uno rojo debajo del cuadro	Hay un círculo grande azul dentro del cuadro y uno rojo afuera.	Hay un círculo rojo dentro del cuadro y uno azul encima

Observa con atención las siguientes parejas por un minuto.

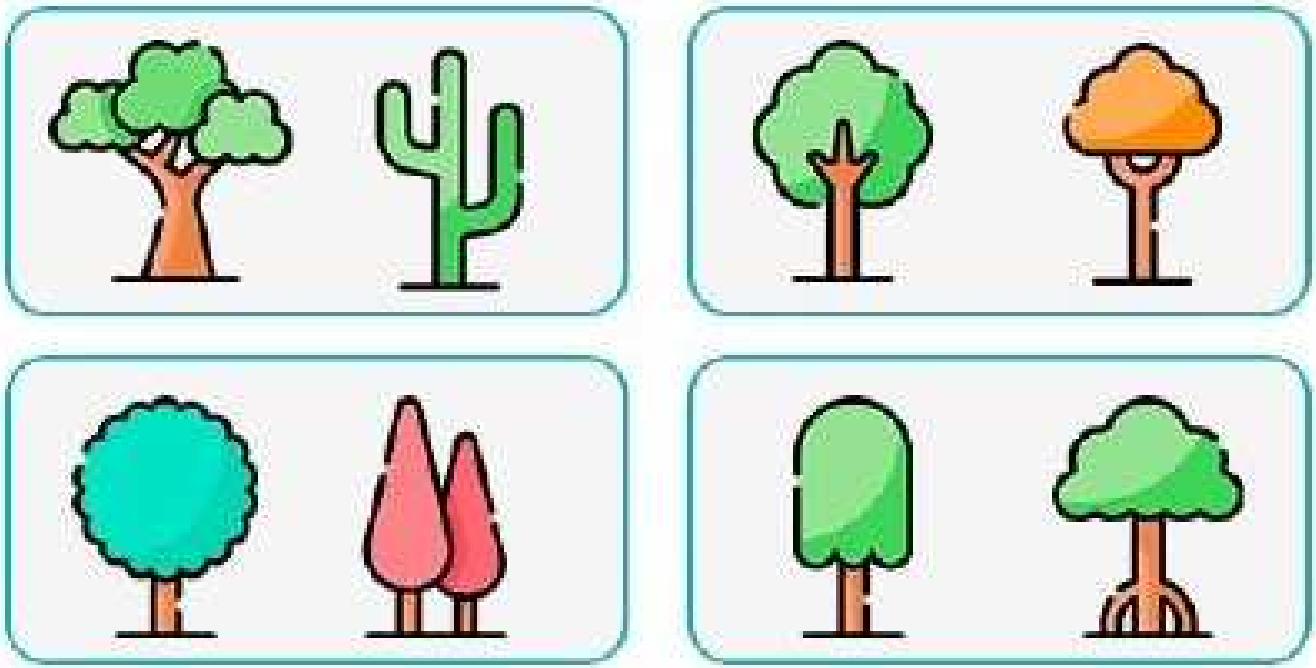

Agrupa las parejas por sus números: Ejemplo 2 y 6.

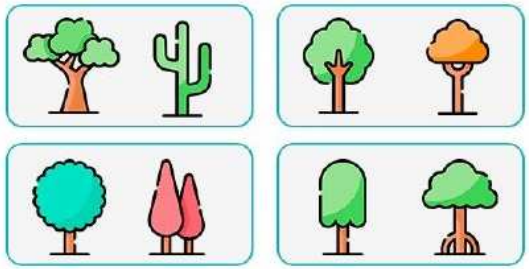

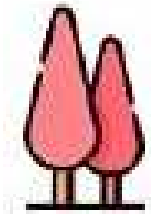

1

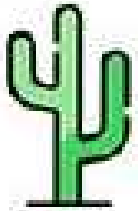

2

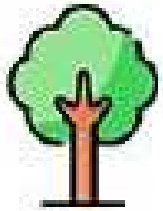

3

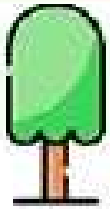

4

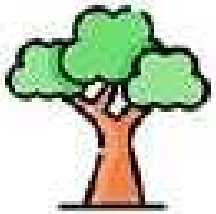

5

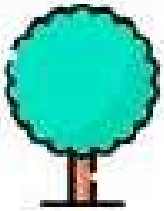

6

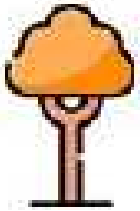

7

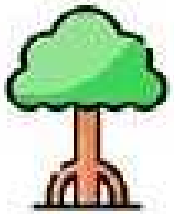

8

Observa con atención las siguientes parejas por un minuto.

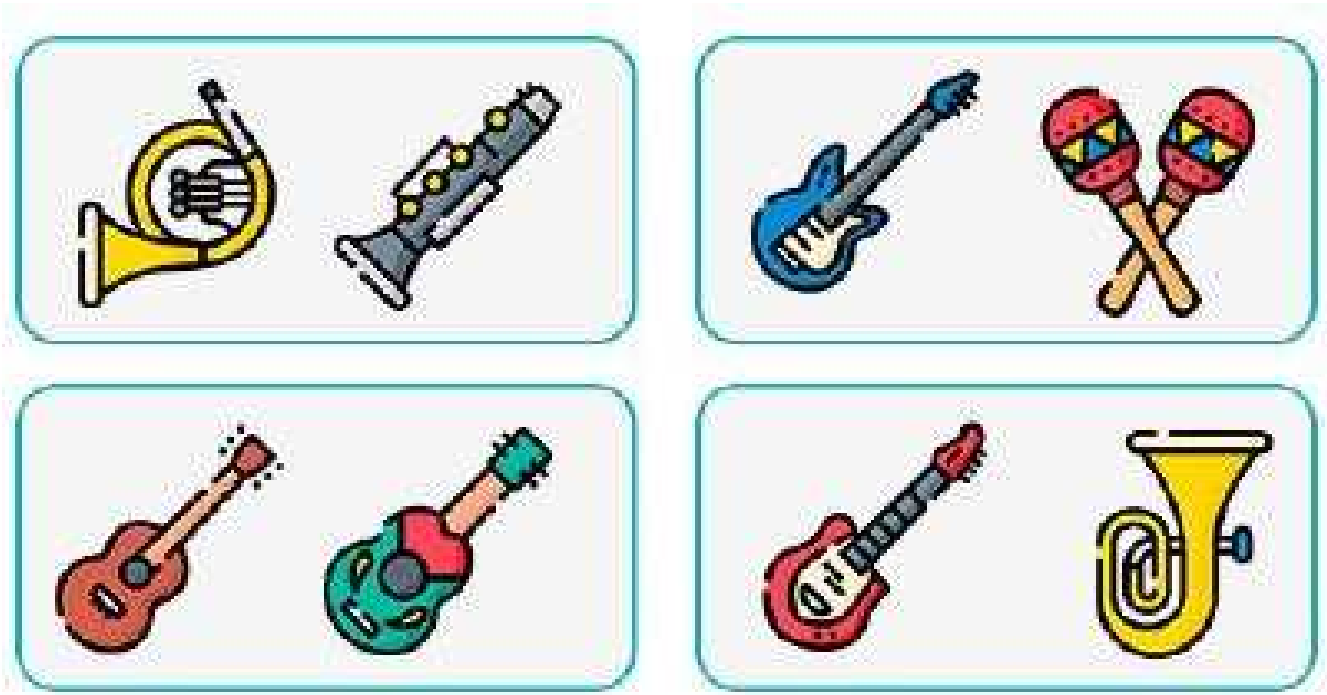

Agrupa las parejas por sus números: Ejemplo 2 y 6.

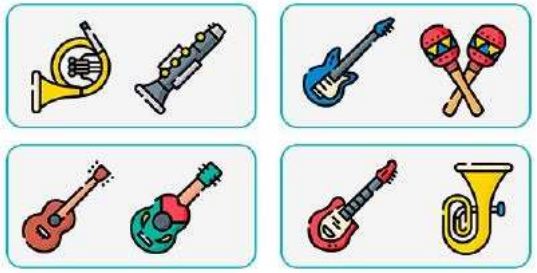

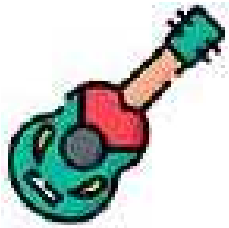

1

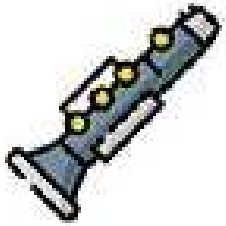

2

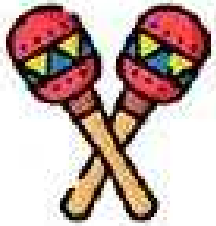

3

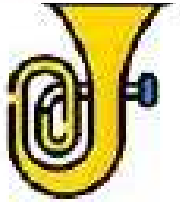

4

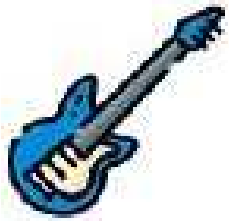

5

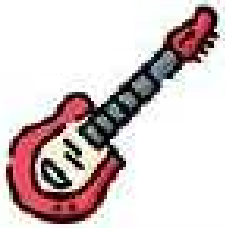

6

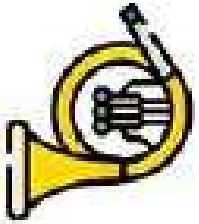

7

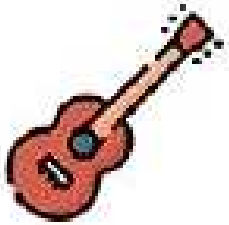

8

Observa con atención las siguientes parejas por un minuto.

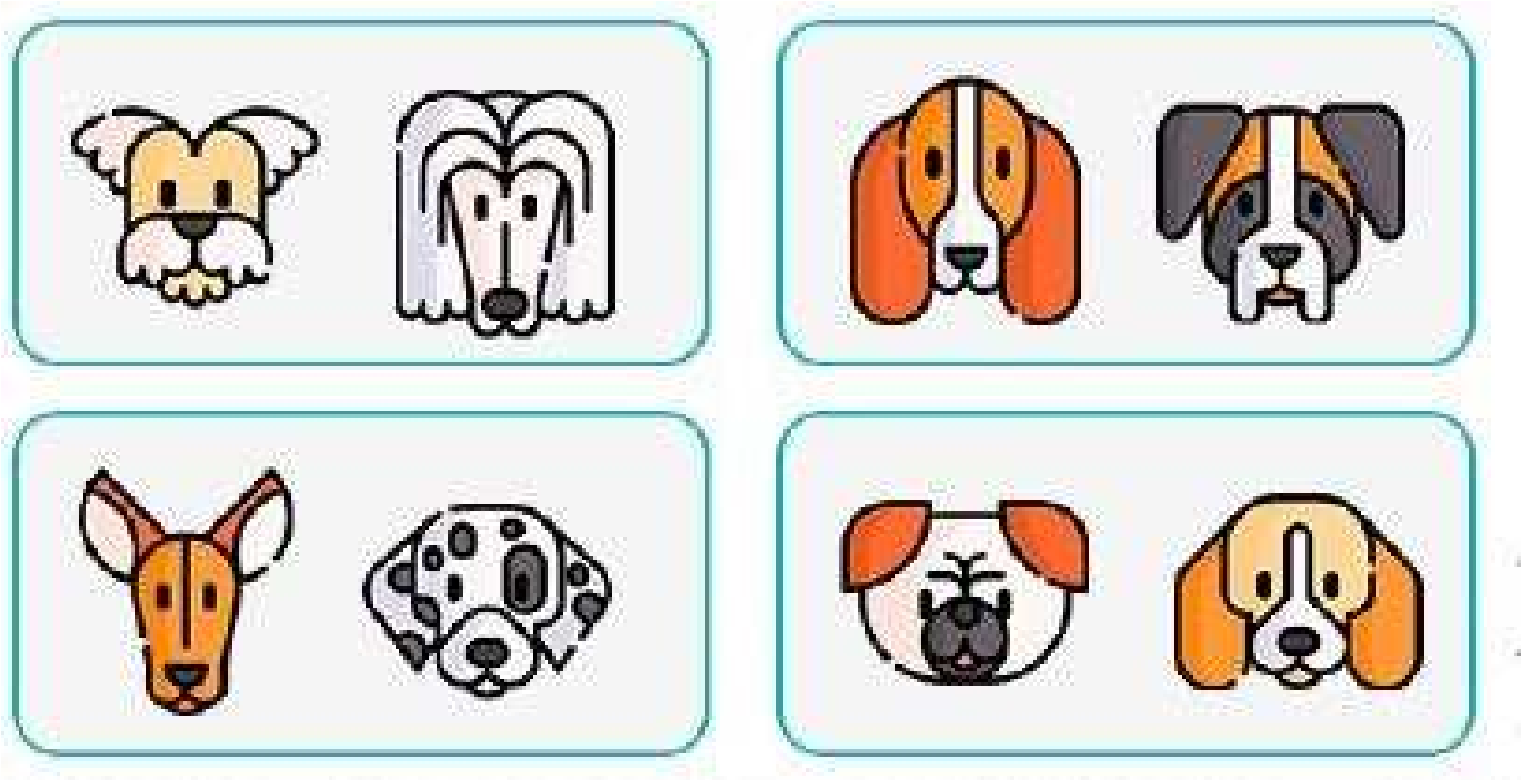

Agrupa las parejas por sus números: Ejemplo 2 y 6.

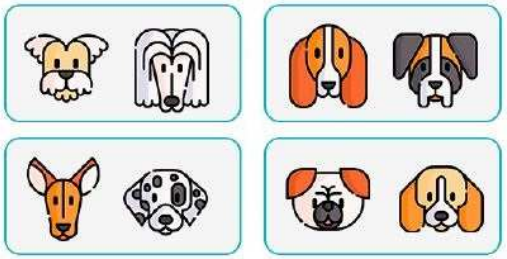

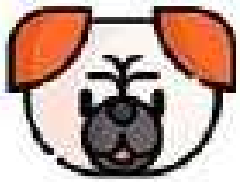

1

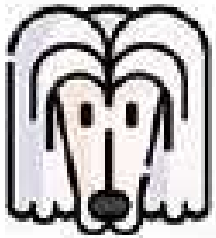

2

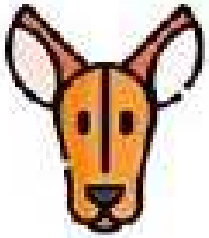

3

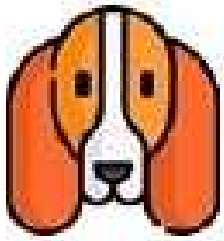

4

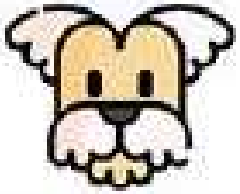

5

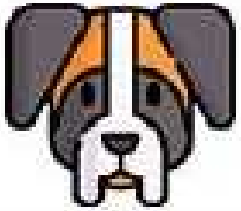

6

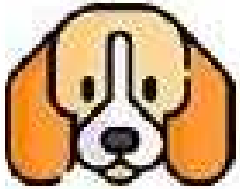

7

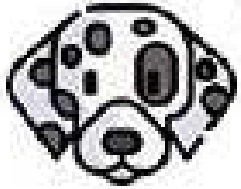

8

Observa con atención las siguientes parejas por un minuto.

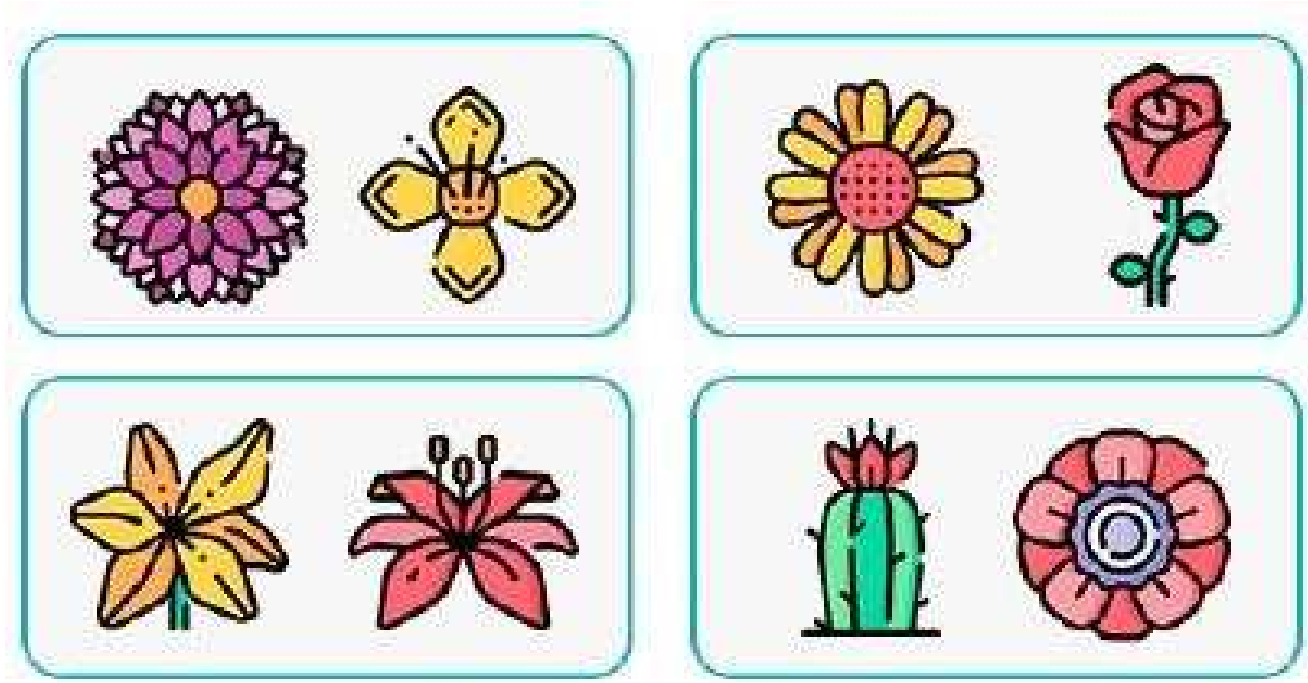

Agrupa las parejas por sus números: Ejemplo 2 y 6.

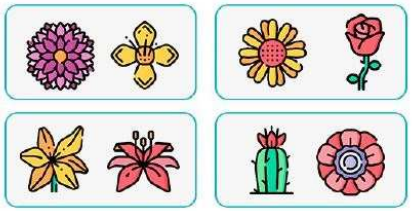

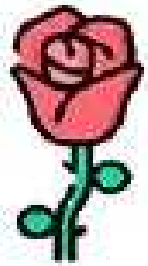

1

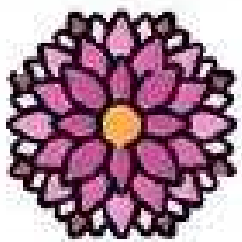

2

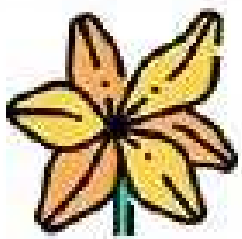

3

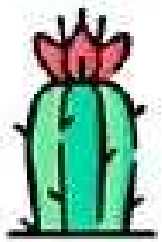

4

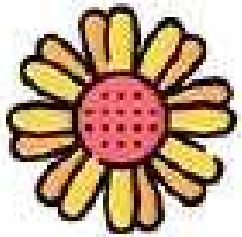

5

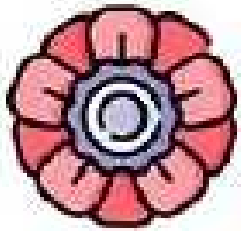

6

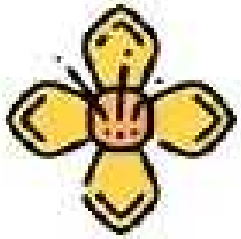

7

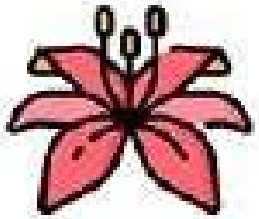

8

Observa con atención las siguientes parejas por un minuto.

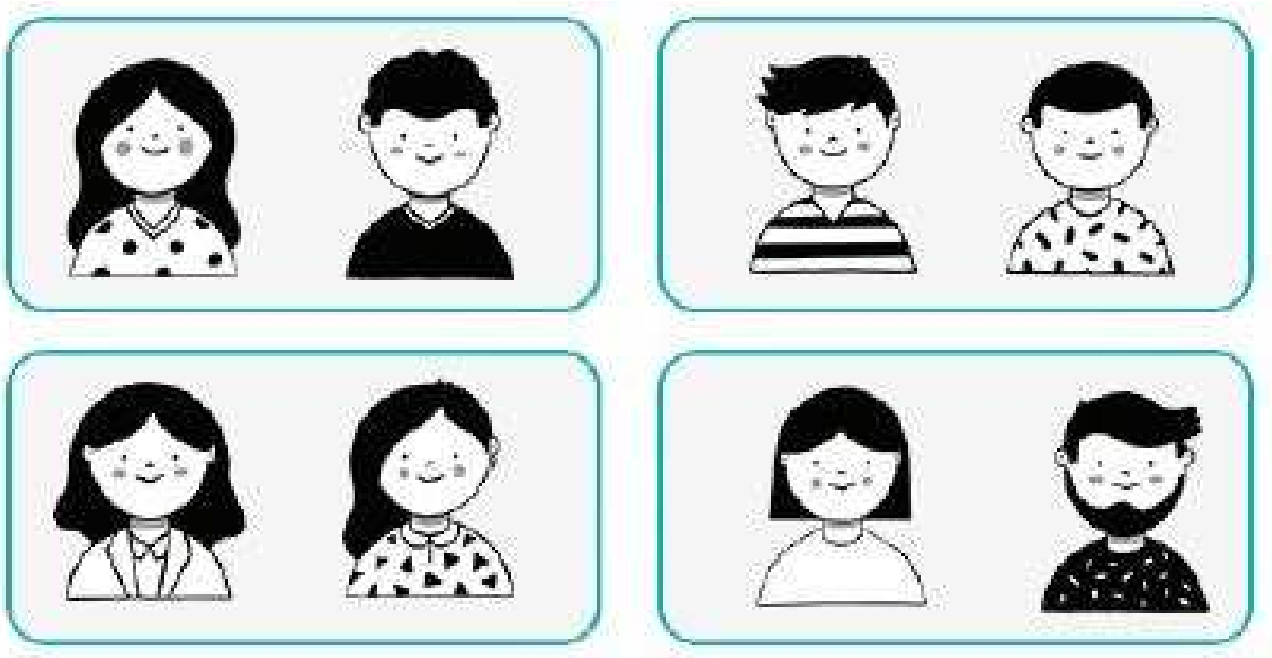

Agrupa las parejas por sus números: Ejemplo 2 y 6.

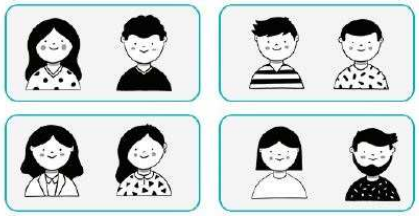

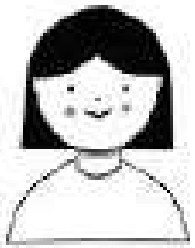

1

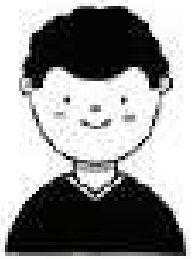

2

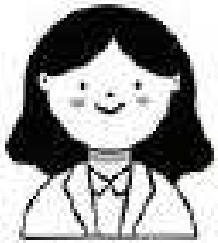

3

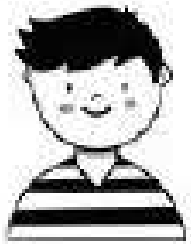

4

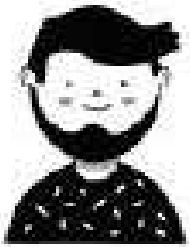

5

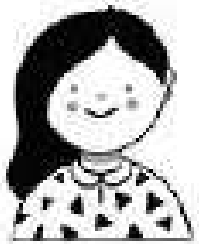

6

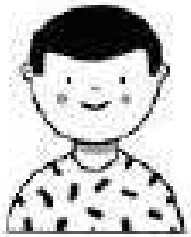

7

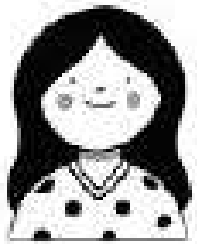

8