Guía de trabajo 1 (lunes 17/08)

Objetivo: Representar números y cantidades en forma concreta, pictórica y simbólica.
Habilidad: Ordenar los números e identificar el antecesor y sucesor.

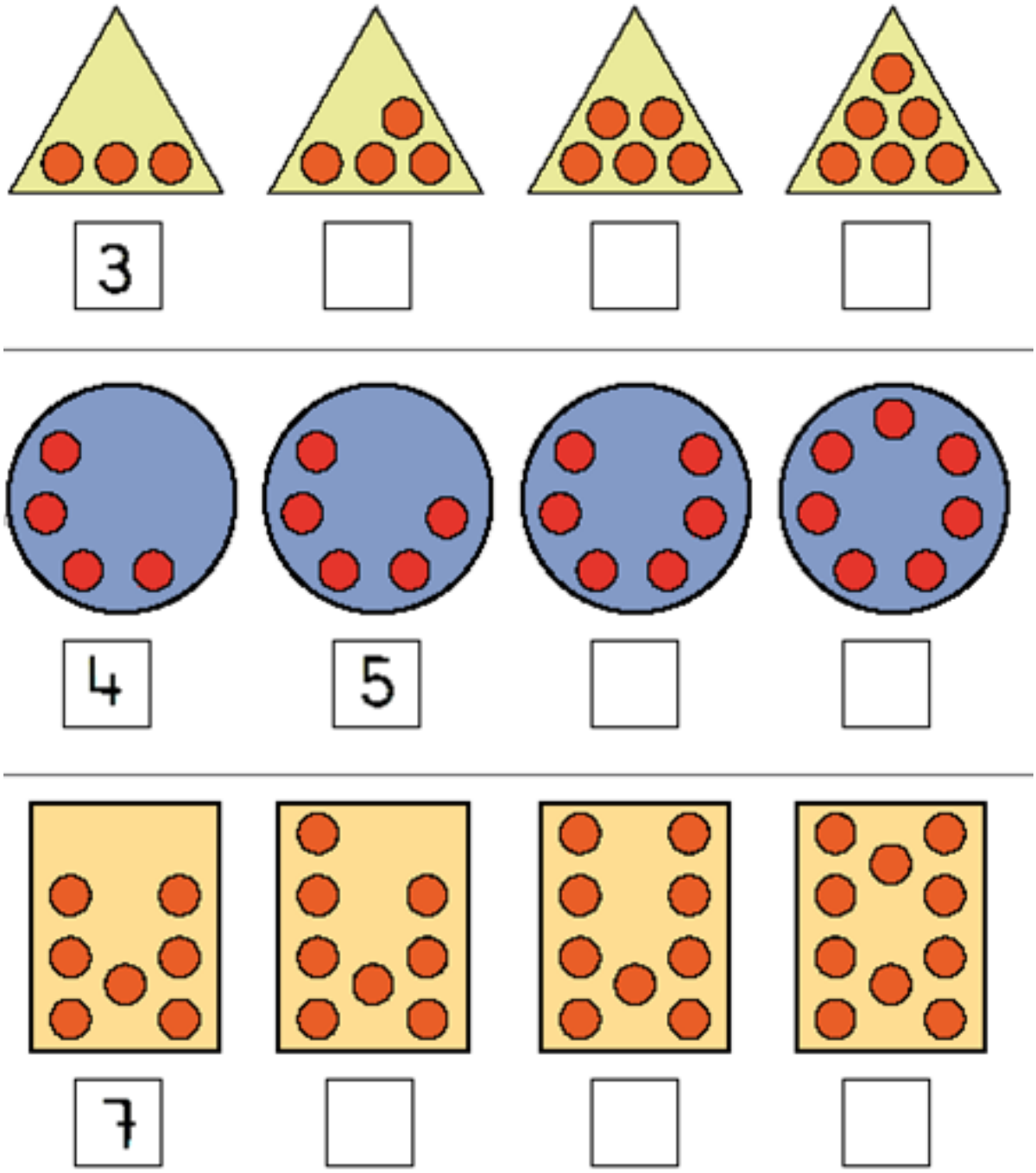

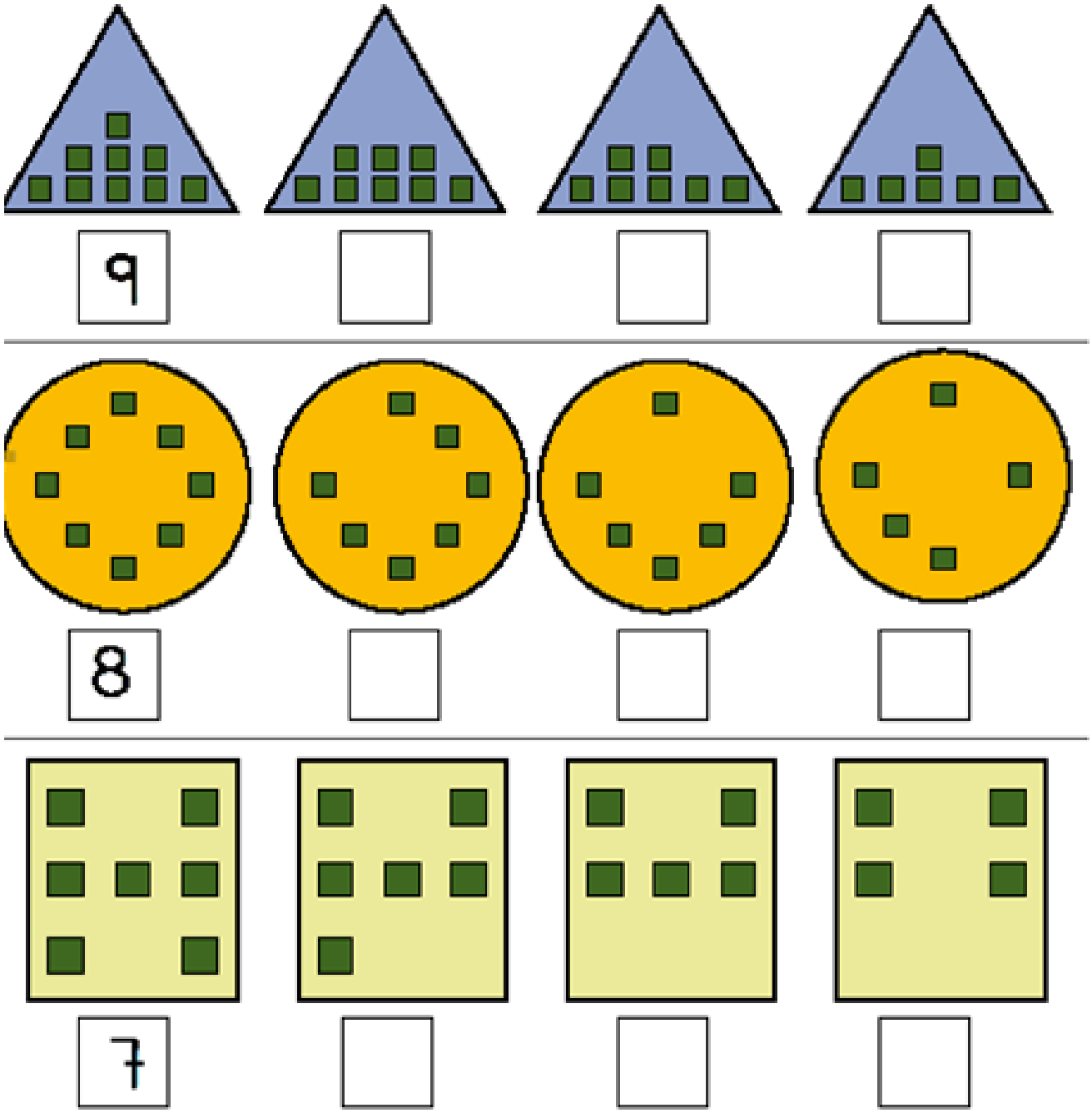

Instrucción: Cuenta y completa las secuencias con los números mayores o menores según corresponda.

Opción 2: si no puedes imprimir esta tarea, pide a un adulto que la dibuje siguiendo el modelo o realízala en forma oral, contando directamente de la pantalla y diciendo el número que corresponde.

Guía de trabajo 2 (miércoles 19/08)

Objetivo: Representar números y cantidades en forma concreta, pictórica y simbólica.
Habilidad: Ordenar los números e identificar el antecesor y sucesor.

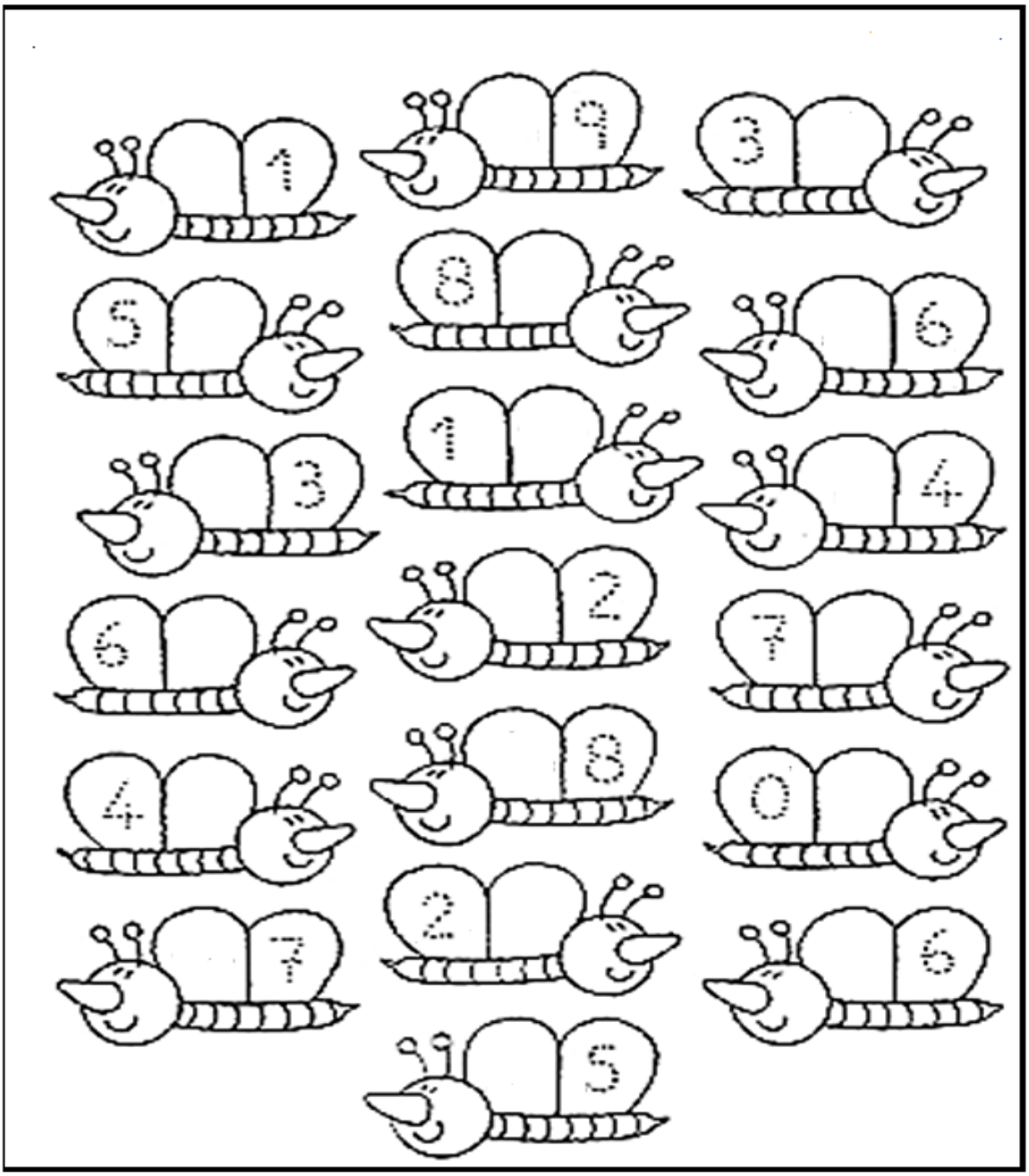

Instrucción: Delinea el número que aparece en cada alita y completa la otra con el número que va antes o después según corresponda en cada zancudo.

Opción 2: si no puedes imprimir esta tarea, realiza el ejercicio traspasando los números de la guía a una hoja de cuaderno y escribe el antecesor y sucesor según corresponda.

Guía de trabajo 3 (viernes 21/08)

Objetivo: Representar números y cantidades en forma concreta, pictórica y simbólica.
Habilidad: Contar e identificar el número mayor y el número menor.

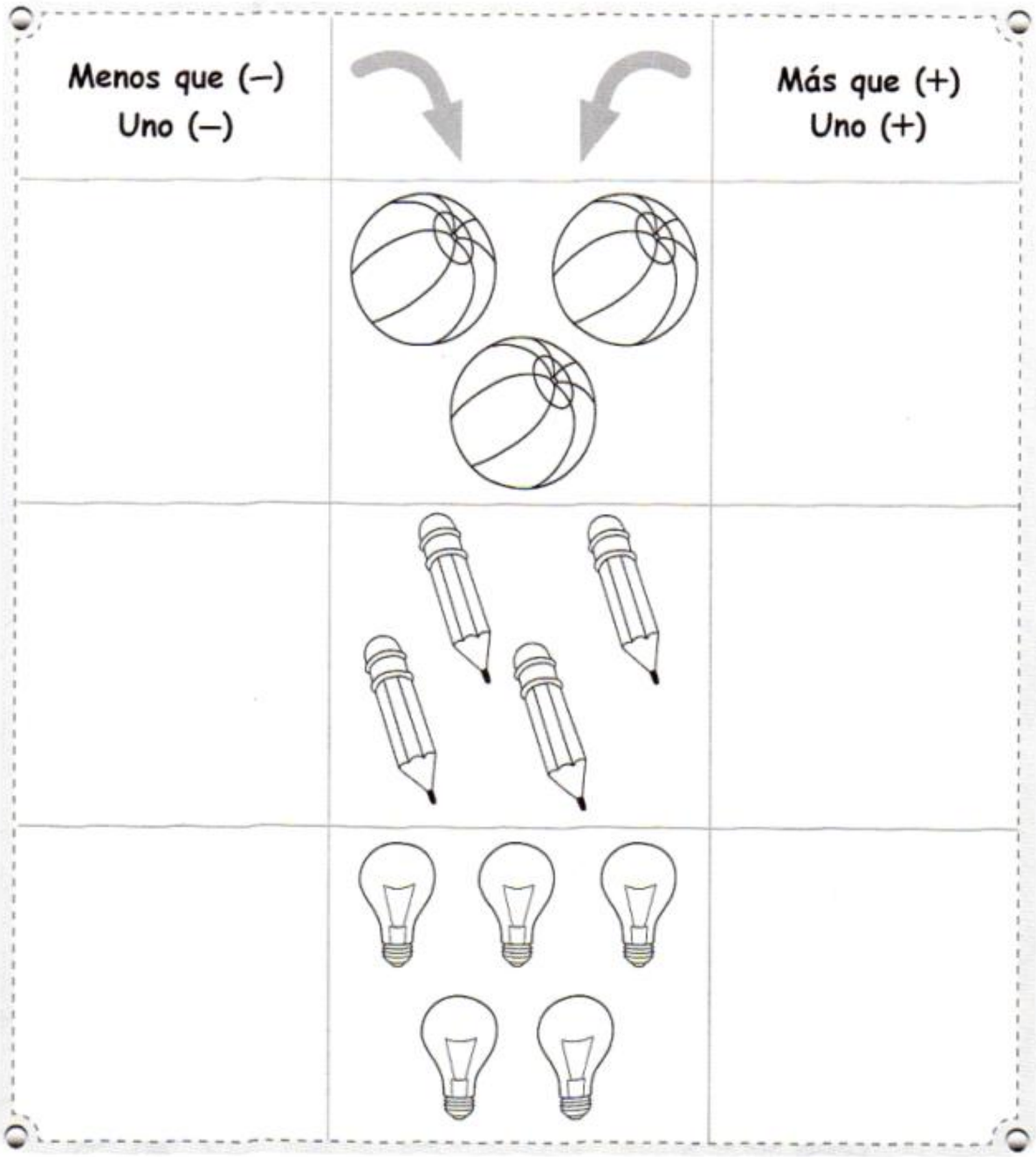

Instrucción: Cuenta los conjuntos de cada riel y dibuja un objeto menos en la izquierda y un objeto más en la derecha. Pone los números correspondientes debajo de cada conjunto.

Opción 2: si no puedes imprimir esta tarea, pide a un adulto que dibuje la tabla y dibuja todos los conjuntos